جمال أرضنا

س١ : ضع علامة (✓) أمام العبارة الصحيحة وعلامة (×) أمام العبارة الخاطئة : -

١ – تلون خريطة مستويات ارتفاعات سطح مصر بلون واحد . ( ) .

٢ – تلون هضبة الجلف الكبير علي الخريطة باللون البني . ( ) .

٣ – السهول الفيضية تمتد علي طول البحر . ( ) .

٤ – يلون البحر المتوسط علي الخريطة باللون البني . ( ) .

٥– تلون الأراضي الأكثر ارتفاعا علي الخريطة باللون الأزرق . ( ) .

٦– تقع هضبة الجلف الكبير بمصر في الركن الجنوبي الشرقي . ( ) .

٧– البحيرة مساحة صغيرة من اليابس تحيط بها المياه من جميع الجهات . ( ) .

٨– السهول الساحلية هي مساحة مستوية من الأرض تمتد علي طول الأنهار . ( ) .

٩– تلون بحيرة البرلس علي الخريطة باللون الأزرق . ( ) .

١٠– يشير اللون الأخضر إلي الأراضي الأكثر ارتفاعا علي الخريطة . ( ) .

١١– النهر مجري مائي عذب . ( ) .

١٢– تحيط المياه بشبه جزيرة سيناء من جميع الجهات . ( ) .

س٢ : اختر الاجابة الصحيحة مما بين القوسين :

١ – يشير اللون الأزرق علي الخريطة إلي.....

(البحر – المنخفض – الهضبة – الجبل) .

٢ – يلون المحيط الأطلنطي علي الخريطة باللون.....

(البني – الأزرق – الأصفر – الأخضر) .

٣ – إذا أردت تلوين بحيرة ناصر علي الخريطة فإنك تختار اللون.....

(البني – الأخضر – الأزرق – الأصفر) .

٤ – ظاهرة تضاريسية في محافظة جنوب سيناء يزيد ارتفاعها عن ١٠٠٠ متر هي.....

(جبل – تل – منخفض – هضبة) .

٥ – مساحة من الأرض مستوية تتكون من رواسب الأنهار هي السهول.....

(الصحراوية – الصخرية – الفيضية – الساحلية) .

إعداد: أ/ احمد فتحي المراكبي ت : 01016058940

KTABYEG.COM
الممسوحة ضوئيا بـ CamScanner

٦ – إذا أردت تلوين السهل الفيضي علي خريطة مصر فإنك تختار اللون.....

(البني – الأزرق – الأصفر – الأخضر) .

٧ – إذا أردت تلوين بحيرة قارون علي الخريطة فإنك تختار اللون.....

(البني – الأخضر – الأزرق – الأصفر) .

٨– مساحة من اليابس تحيط بها الماء من ثلاث جهات.....

(الجبل – البحيرة – شبه الجزيرة – الهضبة) .

٩– جبل العوينات في مصر يعد من.....

(الهضاب – المرتفعات – المنخفضات – السهول) .

١٠– يلون جبل سانت كاترين علي الخريطة باللون.....

(الأخضر – الأزرق – الأصفر – البني) .

١١– تحيط الماء بسيناء من.....

(جهة واحدة – جهتين – ثلاث جهات – أربع جهات) .

١٢– تحيط المياه بأرض سيناء من ثلاث جهات فهي بذلك تعد.....

(جزيرة – منخفضا – شبه جزيرة – هضبة – سهل ساحلي) .

١٣– تقع أرض شدوان بكاملها داخل البحر الأحمر فهي.....

(شبه جزيرة – جزيرة – هضبة – سهل ساحلي) .

١٤– أرض تحيط بها المياه من جميع الجهات.....

(الجزيرة – الجبل – البحر – المنخفض) .

س٣ : حدد العنصر المختلف في المجموعة التالية :

(الجبل – التل – النهر – الهضبة)

.....

س٤ : أكتب ما يدل علي :

١ – تنوع مظاهر السطح في مصر .

.....

.....

KTABYEG.COM
الممسوحة ضوئيا بـ CamScanner

٢ – اكتب اختلافا واحدا بين الجبل والتل .

.....

.....

٣– اكتب تفسير واحدا لتلوين منطقة جنوب غرب مصر باللون البني .

.....

٤– قارن بين البحيرة والجزيرة من حيث التعريف .

.....

.....

مراجعة + بنك أسئلة

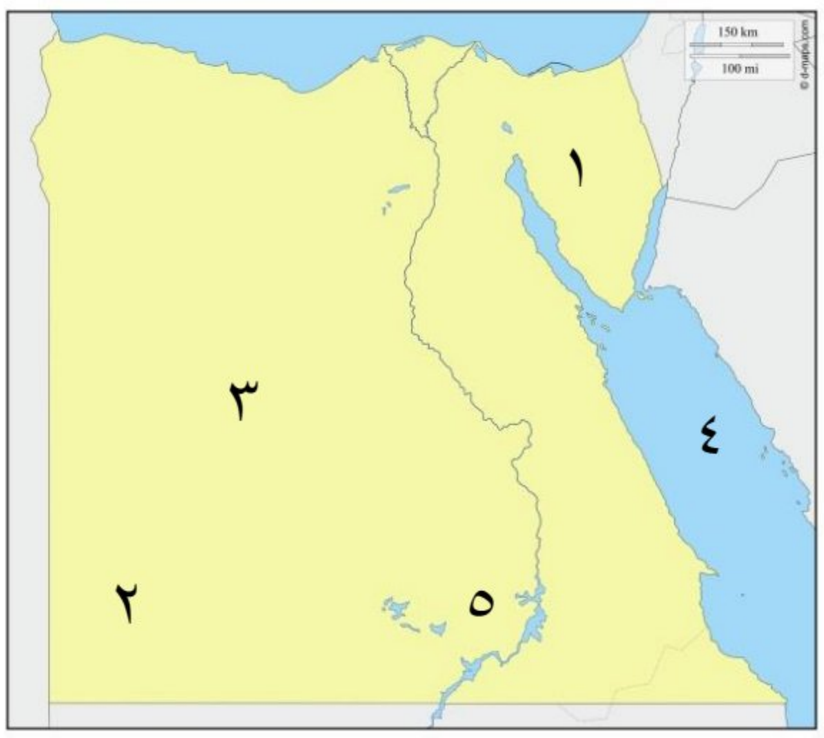

س٥ : لاحظ الخريطة ثم أجب :

١ – يشير رقم (١) إلي شبه جزيرة.....

٢ – يشير رقم (٢) إلي هضبة .....

٣ – يشير رقم (٣) إلي .....

٤ – يشير رقم (٤) إلي البحر .....

٥ – يشير الرقم (٥) علي الخريطة إلي بحيرة .....

أ/ أحمد المراكبي

س٦ : أكمل العبارات الآتية :

١– يشير اللون البني علي الخريطة إلي المناطق الأكثر ارتفاعا مثل.....

٢– إذا أردت تلوين السهل الفيضي علي الخريطة فإنك تختار اللون.....

٣– من أمثل الجبال التي توجد في مصر.....

٤– أرض شديدة الارتفاع ولها قمة وجوانبها شديدة الانحدار.....

٥– بحيرة بها مياه عذبة.....

KTABYEG.COM
الممسوحة ضوئيا بـ CamScanner

س٧ : صنف الظاهرات الطبيعية في الجدول التالي :

(وادي النيل – الجلف الكبير – سانت كاترين – ساحل البحر المتوسط – العوينات)

جبال	هضاب	سهول

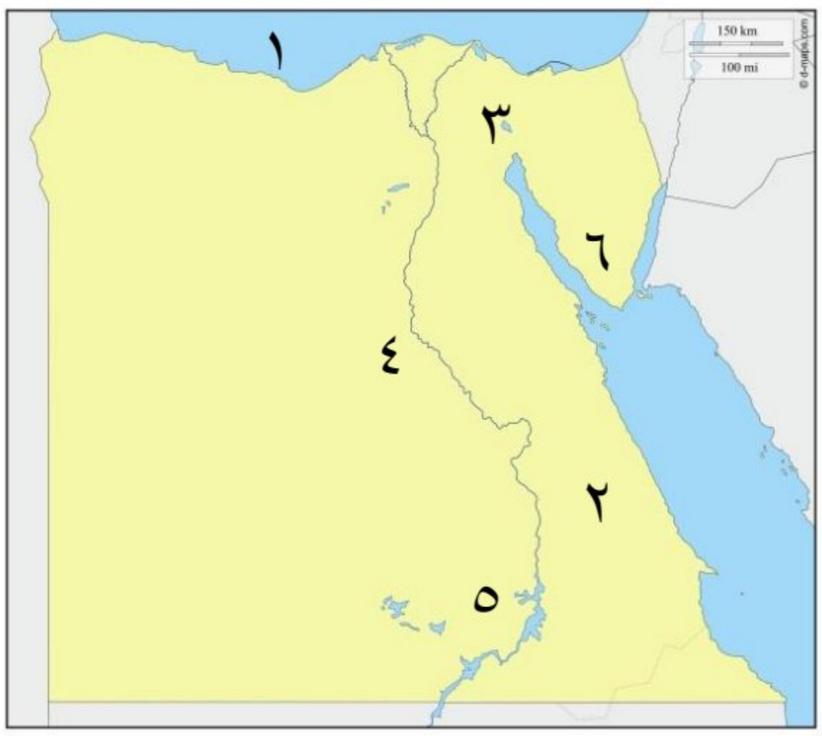

س٨ : لاحظ الخريطة ثم أجب :

١- يشير رقم (١) إلي البحر.....

٢- يشير رقم (٢) إلي الصحراء.....

٣- يشير رقم (٣) إلي قناة.....

٤- يشير رقم (٤) إلي نهر.....

٥- يشير رقم (٥) إلي بحيرة.....

٦- يشير رقم (٦) إلي جبل.....

س٩ : اكتب ما تشير إليه العبارة الآتية :-

١- أرض شديدة الارتفاع ولها قمة وجوانبها شديدة الانحدار .

٢- مساحة من الأرض مستوية قليلة الارتفاع وتتكون من رواسب الأنهار .

٣- خريطة توضح مستوي ارتفاع كل منطقة تضاريسية بلون محدد .

س١٠ : قارن بين السهل الساحلي ، السهل الفيضي : من حيث التعريف .

.....

.....

.....

KTABYEG.COM
الممسوحة ضوئيا بـ CamScanner

جمال أرضنا

س١ : ضع علامة (✓) أمام العبارة الصحيحة وعلامة (×) أمام العبارة الخاطئة : -

١- تلون خريطة مستويات ارتفاعات سطح مصر بلون واحد . تختلف (×) .
٢- تلون هضبة الجلف الكبير علي الخريطة باللون البني . (✓) .
٣- السهول الفيضية تمتد علي طول البحر . الساحلية (×) .
٤- يلون البحر المتوسط علي الخريطة باللون البني . الأزرق (×) .
٥- تلون الأراضي الأكثر ارتفاعا علي الخريطة باللون الأزرق . البني (×) .
٦- تقع هضبة الجلف الكبير بمصر في الركن الجنوبي الشرقي . الغربي (×) .
٧- البحيرة مساحة صغيرة من اليابس تحيط بها المياه من جميع الجهات . الجزيرة (×) .
٨- السهول الساحلية هي مساحة مستوية من الأرض تمتد علي طول الأنهار . الفيضية (×) .
٩- تلون بحيرة البرلس علي الخريطة باللون الأزرق . (✓) .
١٠- يشير اللون الأخضر إلي الأراضي الأكثر ارتفاعا علي الخريطة . البني (×) .
١١- النهر مجري مائي عذب . (✓) .
١٢- تحيط المياه بشبه جزيرة سيناء من جميع الجهات . ثلاث جهات (×) .

س٢ : اختر الاجابة الصحيحة مما بين القوسين :

١ – يشير اللون الأزرق علي الخريطة إلي.....
(البحر – المنخفض – الهضبة – الجبل) .

٢ – يلون المحيط الأطلنطي علي الخريطة باللون.....
(البني – الأزرق – الأصفر – الأخضر) .

٣ – إذا أردت تلوين بحيرة ناصر علي الخريطة فإنك تختار اللون.....
(البني – الأخضر – الأزرق – الأصفر) .

٤ – ظاهرة تضاريسية في محافظة جنوب سيناء يزيد ارتفاعها عن ١٠٠٠ متر هي.....
(جبل – تل – منخفض – هضبة) .

٥ – مساحة من الأرض مستوية تتكون من رواسب الأنهار هي السهول.....
(الصحراوية – الصخرية – الفيضية – الساحلية) .

KTABYEG.COM
الممسوحة ضوئيا بـ CamScanner

٦ – إذا أردت تلوين السهل الفيضي علي خريطة مصر فإنك تختار اللون.....

(البني – الأزرق – الأصفر – الأخضر) .

٧ – إذا أردت تلوين بحيرة قارون علي الخريطة فإنك تختار اللون.....

(البني – الأخضر – الأزرق – الأصفر) .

٨– مساحة من اليابس تحيط بها الماء من ثلاث جهات.....

(الجبل – البحيرة – شبه الجزيرة – الهضبة) .

٩– جبل العوينات في مصر يعد من.....

(الهضاب – المرتفعات – المنخفضات – السهول) .

١٠– يلون جبل سانت كاترين علي الخريطة باللون.....

(الأخضر – الأزرق – الأصفر – البني) .

١١– تحيط الماء بسيناء من.....

(جهة واحدة – جهتين – ثلاث جهات – أربع جهات) .

١٢– تحيط المياه بأرض سيناء من ثلاث جهات فهي بذلك تعد.....

(جزيرة – منخفضا – شبه جزيرة – هضبة – سهل ساحلي) .

١٣– تقع أرض شدوان بكاملها داخل البحر الأحمر فهي.....

(شبه جزيرة – جزيرة – هضبة – سهل ساحلي) .

١٤– أرض تحيط بها المياه من جميع الجهات.....

(الجزيرة – الجبل – البحر – المنخفض) .

س٣ : حدد العنصر المختلف في المجموعة التالية ، مع ذكر السبب :

الجبل – التل – النهر – الهضبة : النهر ، لأن الباقي مرتفعات .

٢– البحر – البحيرة – الجزيرة – النهر : الجزيرة ، لأنها ليست من المسطحات المائية .

س٤ : أكتب ما يدل علي :

١ – تنوع مظاهر السطح في مصر .

☜ حيث يوجد في مصر العديد من مظاهر السطح مثل : جبل سانت كاترين – شبه جزيرة سيناء – البحر الأحمر والمتوسط – منخفض القطارة – جزيرة شدوان – نهر النيل – هضبة الجلف الكبير .

KTABYEG.COM
الممسوحة ضوئيا بـ CamScanner

٢ – اكتب اختلافا واحدا بين الجبل والتل .

- الجبل : أرض شديدة الارتفاع .
- التل : أرض مرتفعة قليلا .

٣– اكتب تفسير واحدا لتلوين منطقة جنوب غرب مصر باللون البني .

- لوجود جبل العوينات حيث تلون المرتفعات باللون البني .

٤– قارن بين البحيرة والجزيرة من حيث التعريف .

- البحيرة : مساحة صغيرة من المياه يحيط بها اليابس من جميع الجهات .
- الجزيرة : أرض تحيط بها المياه من ثلاث جهات .

مراجعة + بنك أسئلة

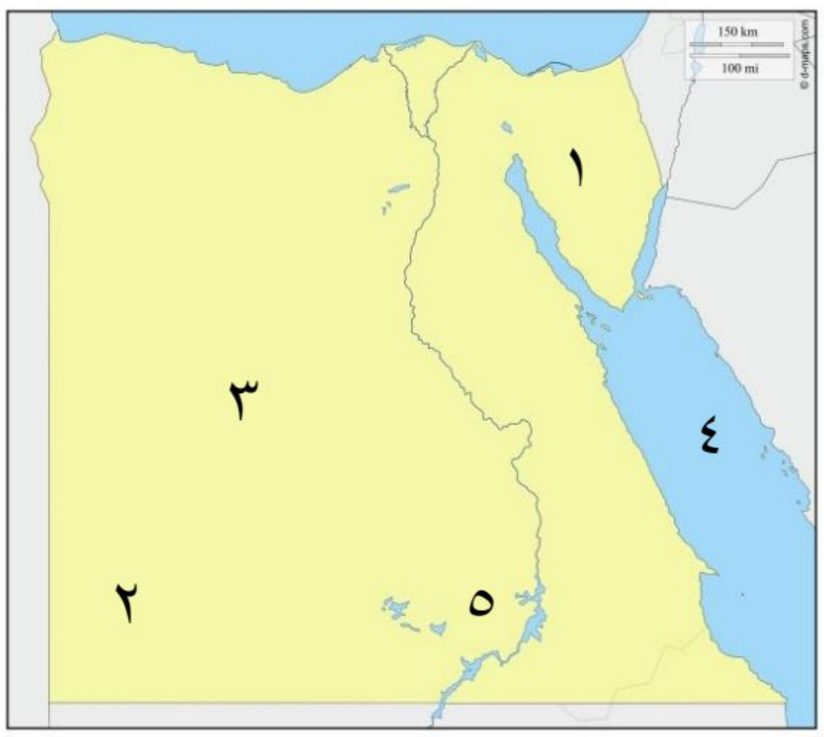

س٥ : لاحظ الخريطة ثم أجب :

١ – يشير رقم (١) إلي شبه جزيرة سيناء .
٢ – يشير رقم (٢) إلي هضبة الجلف الكبير .
٣ – يشير رقم (٣) إلي الصحراء الغربية .
٤ – يشير رقم (٤) إلي البحر الأحمر .
٥ – يشير الرقم (٥) علي الخريطة إلي بحيرة ناصر .

س٦ : أكمل العبارات الآتية :

١– يشير اللون البني علي الخريطة إلي المناطق الأكثر ارتفاعا مثل الجبال والهضاب .
٢– إذا أردت تلوين السهل الفيضي علي الخريطة فإنك تختار اللون الأخضر .
٣– من أمثلة الجبال التي توجد في مصر جبل سانت كاترين .
٤– أرض شديدة الارتفاع ولها قمة وجوانبها شديدة الانحدار الجبل .
٥– بحيرة بها مياه عذبة بحيرة ناصر .

KTABYEG.COM
الممسوحة ضوئيا بـ CamScanner

س٧ : صنف الظاهرات الطبيعية في الجدول التالي :

(وادي النيل – الجلف الكبير – سانت كاترين – ساحل البحر المتوسط – العوينات)

جبال	هضاب	سهول
سانت كاترين – العوينات	الجلف الكبير	ساحل البحر المتوسط – وادي النيل

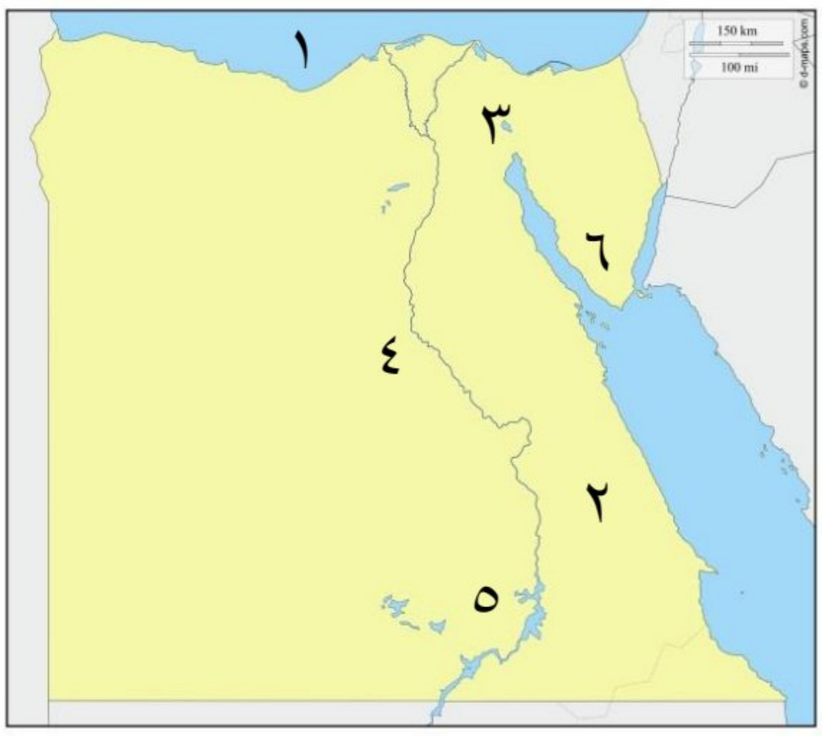

س٨ : لاحظ الخريطة ثم أجب :

١- يشير رقم (١) إلي البحر المتوسط

٢- يشير رقم (٢) إلي الصحراء الشرقية

٣- يشير رقم (٣) إلي قناة السويس

٤- يشير رقم (٤) إلي نهر النيل

٥- يشير رقم (٥) إلي بحيرة ناصر

٦- يشير رقم (٦) إلي جبل سانت كاترين

س٩ : اكتب ما تشير إليه العبارة الآتية :-

١- أرض شديدة الارتفاع ولها قمة وجوانبها شديدة الانحدار . الجبل

٢- مساحة من الأرض مستوية قليلة الارتفاع وتتكون من رواسب الأنهار . السهول الفيضية

٣- خريطة توضح مستوي ارتفاع كل منطقة تضاريسية بلون محدد . مستويات ارتفاع سطح مصر

س١٠ : قارن بين السهل الساحلي ، السهل الفيضي : من حيث التعريف .

السهل الفيضي : مساحة من الأرض مستوية قليلة الارتفاع وتتكون من رواسب الأنهار .

السهل الساحلي : مساحة من الأرض مستوية تمتد علي طول ساحل البحر .

KTABYEG.COM
الممسوحة ضوئيا بـ CamScanner