HANY 2024

لنتعمَّقْ في الفهم

١ اِقرأ وأجِب

تعداد سكّان مصر عبر العصور

قام المصريون القدماء بعدّ الأفراد وتقدير متوسّط عدد الأُسَر وصغار السنّ، بالإضافة إلى عدد الجنود والضباط والمؤهّلين للخدمة العسكرية في عهد أمنحتب الثالث. كما تمّ إجراء عدّ للأفراد وتحديد محلّ إقامتهم في عصر الدولة الإسلامية. واستمرّ إجراؤه ستة أشهر. وتقوم مصر حاليًّا بالتعداد كلّ عشر سنوات، ويشمل بيانات السكّان من حيث النوع والعمر ومحلّ الإقامة ومستوى التعليم والحالة الاجتماعية والوضع الاقتصادي، ممّا يساعد في تحديد الخدمات التي يحتاجها السكّان في الحاضر والمستقبل. وسيتمّ إجراء التعداد السكّاني القادم في عام ٢٠٢٧م.

في ضوء الفقرة السابقة، أجِب عمّا يلي:

١. أُكتب عنوانًا آخر مناسبًا للفقرة.

مراحل تطور التعداد السكانى فى مصر

٢. حدِّد أهمّ البيانات التي يستهدف التعداد السكّاني حصرها. ما البيانات التي تقترح إضافتها إلى التعداد القادم؟

النوع - العمر - الديانة - محل الاقامة - مستوى التعليم - الحالة الاجتماعية - الوضع الاقتصادى
الاقتراحات / الوظيفة -الخدمات المستخدمة - الوضع البيئى

٣. لماذا يشمل الإحصاء السكّاني تسجيل بيانات مختلفة عن السكّان، ولا يُكتفى بتسجيل عددهم فقط؟

لتحديد الاحتياجات للسكان فى الحاضر والمستقبل

٤. اِستنتِج لماذا تحرص الدولة على إجراء تعداد للسكّان.

لتوقع اعداد السكان فى الحاضر والمستقبل وتحديد احتياجاتهم

مذكرات جاهزة
mozkratgahza.com
KTABYEG.COM

HANY 2024

المشروع القومي لتطوير الريف المصري (٢٠١٤ – ٢٠٣٠م)

يستهدف المشروع القومي لتطوير قرى الريف المصري من خلال مبادرة "حياة كريمة" تحقيق التنمية المستدامة والشاملة، وتحسين مستوى الخدمات كالتعليم والصحّة والبنية الأساسية كالصرف الصحّي والطرق، وتحسين مستوى معيشة سكّان الريف.

في ضوء الفقرة السابقة، أجِب عمّا يلي:

١. حدِّد أهداف المشروع القومي لتطوير الريف المصري.

١- تحسين مستوى الخدمات مثل التعليم والصحة والبنية الاساسية كالصرف الصحى والطرق

٢- تحسين مستوى الدخل ومستوى معيشة السكان فى الريف

٢. في رأيك، ما أثر هذا المشروع على حياة سكّان الريف؟

١- تحقيق التنمية المستدامة والشاملة

٢- رفع المعاناة عن سكان الريف

٣. أُكتب أحد إنجازات المشروع القومي لتطوير الريف المصري في محافظتك.

محافظتى القاهرة ، من مشروعات التطوير فى منطقتى المطرية تطوير منطقة عرب الحصن والمسلة

٤. صمِّم شعارًا للمشروع القومي لتطوير الريف المصري. التكامل بين المواد: التربية الفنّية

مذكرات جاهزة
mozkratgahza.com
KTABYEG.COM

HANY2024

لنعمَلْ على الخريطة

٢ اِقرأ خريطة

لاحِظ خريطة سكّان محافظات مصر على موقع الجهاز المركزي للتعبئة العامّة والإحصاء، ثمّ أجِب عن الأسئلة.

١. كم عدد سكّان مصر في توقيت استخدامك للرابط؟

105.952.014 مليون نسمة (الجمعة ٢٦يناير ٢٠٢٤).

٢. حدِّد محافظتك، ثمّ اكتب كم يبلغ عدد سكّانها.

القاهرة 10.306.087مليون نسمة (الجمعة ٢٦يناير ٢٠٢٤).

٣. ما المحافظات التي يتساوى أو يقترب عدد سكّانها مع عدد سكّان محافظتك؟

الجيزة 9.585.693 مليون نسمة (الجمعة ٢٦يناير ٢٠٢٤).

٤. إلى أيّ الفئات تنتمي محافظتك وفقًا لخريطة توزيع السكّان صفحة (١٢)؟

الفئة الاولى من ٨ : ١٠ مليون نسمة

الدراسات الاجتماعية في حياتي اليوميّة

٣ فكِّر وأجِب بحسب تجربتك

"ينتمي كلّ منّا إلى أُسرة صغيرة وعائلة كبيرة". في ضوء هذه العبارة، أجِب عن الأسئلة التالية.

١. اُذكر عدد أفراد أُسرتك. في رأيك، هل هذا العدد يُعدّ متوسّطًا أم صغيرًا أم كبيرًا؟ ولماذا؟

اجب بنفسك

٢. كم عدد المواليد الجدد في عائلتك هذا العام؟

اجب بنفسك

٣. كم عدد الوفيات التي حدثت في عائلتك هذا العام؟

اجب بنفسك

٤. ماذا تتوقّع لعدد أفراد عائلتك العام القادم؟ ولماذا؟

اجب بنفسك

التفكير الناقد

التكامل بين المواد: الرياضيات

٤ فكِّر وأجِب

فيما يلي قراءتان للساعة السكّانية في جمهورية مصر العربية في توقيتَين مختلفَين لاحِظهما، ثمّ أجِب.

مذكرات جاهزة
mozkratgahza.com
KTABYEG.COM

عدد سكّان مصر HANY 2024

١٠٢٨٧٢٥٧٣

اليوم: ١٥ يناير ٢٠٢٢ الوقت: ١٠:٠٠ صباحًا

عدد سكّان مصر

١٠٥٦٥٣٢٥٧

اليوم: ١٥ يناير ٢٠٢٣ الوقت: ١٠:٠٠ صباحًا

١ . كم يبلغ الفرق العددي بين القراءتَين؟ وما الفرق الزمني بين القراءتَين؟ أُحسب كم طفلًا يولد في الدقيقة الواحدة.

105653257 - 102872573 = 2780684 مليون نسمة - الفارق ١٠ سنوات

٢. في رأيك، لماذا أطلق الجهاز المركزي للتعبئة العامّة والإحصاء على متابعة أعداد السكّان، اسم "الساعة السكّانية"؟

لتعريف المواطنين بالزيادة السكانية أولاً بأول وحثهم على تنظيم الاسرة

٣. توقَّع أثر الزيادة السكّانية على الخدمات التي تقدّمها الدولة، ولخِّص إجاباتك، واعرضها على زملائك في الفصل.

التأثير السلبى على الموارد المتاحة والخدمات التى تقدمها الدولة للمواطنين مثل التعليم والصحة والنقل والصرف الصحى ومستوى الدخل ومستوى المعيشة

المهارات الحياتية

٥ فكِّر وأجِب

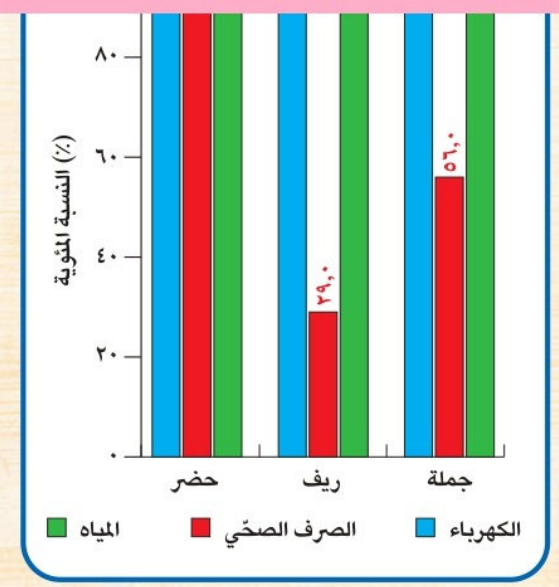

لاحِظ الرسم البياني لنسب الأُسَر المصرية المستفيدة من خدمات الكهرباء والمياه والصرف الصحّي، ثمّ أجِب بالتعاون مع زملائك.

١. ضَع عنوانًا مناسبًا للرسم البياني.

البنية التحتية فى الريف والحضر

٢. رتب تصاعديًا نسب الخدمات المتاحة للسكّان؟

الصرف الصحى - الكهرباء - المياة

٣. أيّ الخدمات أعلى انتشارًا بين الريف والحضر؟

المياة

٤. أيّ الخدمات يحتاجها سكّان الريف ومتوفّرة لسكّان الحضر؟

الصرف الصحى

٥. أيّ الخدمات متوافرة في محل إقامتك؟ وما مدى تقييمك لمستوى هذه الخدمات؟

الكهرباء - الصرف الصحى - المياة (مستواها جيد جدا)

٦. ما توقعك لتلك الخدمات في محافظتك في ضوء مشروعات التطوير التي تقوم بها الدولة؟

تحسين مستوى الخدمات لتلبية احتياجات المواطنين لمواجهة الزيادة السكانية

تقييم ذاتي

اِرجِع إلى الأهداف المذكورة في بداية الدرس، وضَع علامة ✓ في المربّع المناسِب لمدى تحقيقك للهدف.

مذكرات جاهزة
mozkratgahza.com
KTABYEG.COM

HANY 2024
HANY 2024

لنتعلَّمْ من خلال التطبيق

الدرس الثاني التراث الثقافي لسكّان بلدنا

بدو سيوه : يقيمون موائد طعام لسكان الواحة - يرتدون الملابس المحلية - يرددون الاغانى التراثية

بدو سيناء :إرتداء الزى التقليدى - حفلات السامر - الرقص والغناء - سباقات الهجن

تراث بدو سيناء

يمتلك بدو سيناء تراثًا ثقافيًّا متنوّعًا يرتبط بقيمهم وتقاليدهم التي تُعدّ جزءًا من هويّتهم المصرية، مثل إكرام الضيف، وكذلك تقاليد الاحتفال بالمناسبات الاجتماعية مثل الاحتفال بعودة المسافر والزواج والمواليد وغيرها، حيث يرتدي السكّان في تلك الاحتفالات الزيّ التقليدي ويقيمون حفلات السامر التي تتضمّن الرقص والغناء، كما تُنظَّم سباقات الهجن (الإبل) وهي رياضة تراثية تشتهر بها سيناء وتُسهم في تنشيط السياحة حيث يَحضرها العديد من الوفود العربية للمشاركة في السباق.

١. تعاوَن مع زميل لك وقارِن بين تقاليد كلّ من بدو سيوة وبدو سيناء في الاحتفالات.

٢. في رأيك، ما سبب اهتمام بدو سيناء بسباق الهجن؟

لانها تراث ثقافى يرتبط بالقيم والتقاليد فى سيناء - تعمل على تنشيط السياحة

تنوّع اللهجات المصرية

عند استماعك إلى أشخاص من بيئات مصر المختلفة، ستلاحظ اختلافًا بين محافظات الوجهَين البحري والقبلي في نطق بعض الكلمات فيما بينهم، كما أنّ لهجات قبائل بدو سيناء تميل إلى اللغة العربية الفصحى. وتنتشر في واحة سيوة لهجة خاصّة بسكّانها مشتقّة من اللغة الأمازيغية المنتشرة في بلاد المغرب العربي. وينفرد أهل النوبة باللغة النوبية، وقد لعبت دورًا مهمًّا في انتصار الجيش المصري في حرب أكتوبر عام ١٩٧٣م، حيث استخدمها الجيش كشفرة للتواصل بين قياداته والفرق العسكرية المصرية في سيناء.

١. وضِّح كيف ساعدت اللغة النوبية على الانتصار في حرب أكتوبر عام ١٩٧٣م.

تم استخدامها فى حرب أكتوبر ١٩٧٣ كشفرة للتواصل بين قيادات الجيش والفرق العسكرية فى سيناء

٢. فسِّر كيف تساعدنا اللغة والثقافة على فهم تاريخنا بشكل أكبر.

الاشياء الموروثة من الاجداد مثل اللغة والثقافة والتقاليد تساعدنا على فهم تاريخنا

لنبحَث عن المعرفة

تونس : قارة إفريقيا : احتفالات راس السنة الامازيغية

٢ اِبحَث وسجِّل الصين : قارة آسيا : سور الصين العظيم

كما أنّ للشعب المصري تراثًا ثقافيًّا يعتزّ به؛ فإنّ لكلّ شعب من شعوب العالم تراثًا ثقافيًّا خاصًّا. تعاوَن مع زميل لك واختَر دولتَين من دول العالم واجمع معلومات عن أشهر مظاهر التراث الثقافي في كلّ منهما، ثمّ اعرضها على معلّمك.

الكتابة الإبداعية

التكامل بين المواد: الفنون واللغة العربية

٣ تعاوَن واكتب

تعاوَن مع زملائك في كتابة مسرحية من مشهد واحد عن التراث الثقافي المصري وضرورة إحيائه والحفاظ عليه، بحيث توضّح في هذا المشهد أهمّ مظاهر التراث الشعبي لسكّان مصر (الزيّ، أشهر المأكولات، الفنون الشعبية).

مذكرات جاهزة
mozkratgahza.com
KTABYEG.COM

HANY 2024

٤ اِقرأ وأجِب

ارتبطت معظم الأعياد عند المصريين القدماء بمواسم الزراعة، مثل عيد رأس السنة الذي كان يُحتفل به يوم ١ توت أوّل شهور السنة المصرية القديمة، وهو عيد رسمي للدولة في مصر القديمة، وكانت الاحتفالات تستمرّ لعدّة أيام. يُخصَّص اليوم الأوّل منها للذهاب إلى معابد الآلهة، وكان السكّان يأخذون معهم الخبز والكعك والفطائر. أمّا في باقي أيام العيد، فيذهبون إلى المُنتزَهات. ومن أشهر المأكولات في عيد رأس السنة (المصرية القديمة) البط والإوز والأسماك".

١. اِستنتِج من الفقرة السابقة التقاليد المشتركة في احتفالات المصريين بالأعياد قديمًا وحديثًا.

الذهاب الى المتنزهات ، تناول المأكولات

٢.

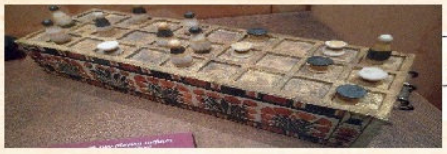

اِستخدِم شبكة المعلومات الدولية (الإنترنت)، وابحث عن أحد الفنون التراثية عند المصريين القدماء (أغان، موسيقى، ألعاب رياضية) والتي ما زالت موجودة حتى الآن، وسجِّلها واعرضها على زملائك.

لعبة السنت عند قدماء المصريين تشبه لعبة الشطرنج وغير معروف طريقة لعبها حتى الآن

التفكير الناقد

٥ فكِّر وأجِب

التنوّع الثقافي واستدامة المجتمعات

١. في رأيك، كيف يؤثّر تنوّع التراث الثقافي في مصر على الاقتصاد الوطني؟

توفير فرص عمل للشباب - تنشيط السياحة - زيادة الدخل القومى

٢. اِختَر أحد مظاهر التراث الثقافي التي تشتهر بها محافظتك (مأكولات - زيّ شعبي- فنون)، ثمّ اقترح أفكارًا للترويج له واستثماره في تحقيق ربح شخصي لك ولمحافظتك.

محافظة القاهرة ، تشتهر بإقامة مهرجان القاهرة السينمائى الدولى كل عام
ارسال الدعوات الى كل دول العالم لعرض الاعمال الفنية واعطائها الجوائز

٦ لاحِظ واستنتِج

احتفل المصريون القدماء بكثير من الأعياد وحرصوا على تسجيل مظاهر الاحتفال بها على جدران المعابد، مثل الاحتفال بشمّ النسيم. لاحِظ الصورتَين أدناه، واستنتِج المظاهر المشتركة لاحتفال المصريين بشمّ النسيم قديمًا وحديثًا واعرضها على معلّمك.

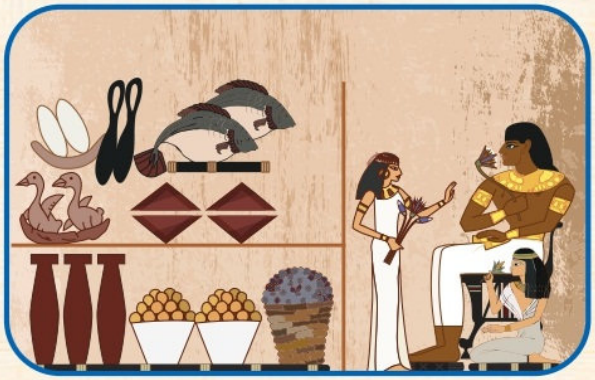

الاحتفال بشمّ النسيم قديمًا

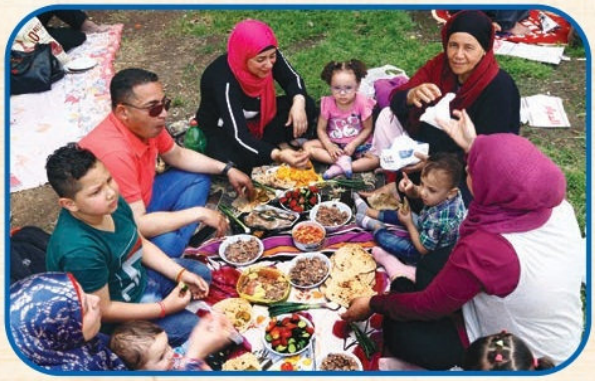

الاحتفال بشمّ النسيم حديثًا

تناول المأكولات مثل البيض والاسماك وغيرها من المأكولات المشهورة فى شم النسيم

تقييم ذاتي

اِرجِع إلى الأهداف المذكورة في بداية الدرس، وضَع علامة ✓ في المربّع المناسِب لمدى تحقيقك للهدف.

مذكرات جاهزة
mozkratgahza.com
KTABYEG.COM

لنتعلَّمْ من خلال التطبيق

الدرس الثالث نماذج للمشكلات الاجتماعية في بلدنا

لنتعمَّقْ في الفهم

HANY 2024

١ اِقرأ وأجِب

بلغت نسبة البطالة في مصر نحو ٧,٩٪ عام ٢٠٢٠م، وترتفع معدّلات البطالة بين الإناث أكثر من الذكور، وتزداد في الحضر عن الريف، وينتج عن البطالة مشكلات تهدّد أمن واستقرار المجتمع وتزيد معدّلات الجريمة.

في ضوء الفقرة السابقة، حدِّد:

١. في رأيك، أيّ هذه المشكلات: الأمّية أم الفقر أم البطالة، تمثّل أشدّ خطرًا وتهديدًا على المجتمع؟ الامية : لأنها تودى إلى الانسياق وراء الاشاعات وانتشار الجهل والتخلف

٢. بالاستعانة بشبكة الإنترنت، حدِّد ايّ من المشكلات الآتية الأكثر انتشارًا في محافظتك: الأمّية أم البطالة. _____

٣. تعاوَن مع زملائك في اختيار إحدى المشكلات الواردة في الفقرة، واقترح بعض الإجراءات لحلّها. البطالة : اقامة العديد من المصانع - الاهتمام بالتعليم الفنى - تشجيع المستثمرين على الاستثمار الصناعى فى مصر - تقليل الاستيراد من الخارج

لنبحَث عن المعرفة

٢ فكِّر وأجِب

الأمّية المعلوماتية (التكنولوجية)

نحن نعيش في عصر المعلومات، لذا أصبحت القدرة على القراءة والكتابة غير كافية للعيش في هذا العصر، وإنّما يستلزم علينا محو **الأمّية المعلوماتية** والتي تعني عدم قدرة الفرد على تشغيل الأجهزة التكنولوجية والتواصل من خلالها أو الوصول إلى المعلومات.

١. حدِّد أهمّ الأجهزة التكنولوجية في المنزل والمدرسة. في أيّ الأغراض تستخدمها؟
الكمبيوتر والموبايل : التواصل مع الاخرين والتعرف على الاخبار فى جميع انحاء العالم

٢. اِستنتِج كيف تؤثّر الأمّية التكنولوجية في اقتصاد الدولة.
عدم استخدام الآلات الحديثة يؤدى إلى تأخر الصناعة وبالتالى انخفاض الدخل القومى وقلة الانتاج

الدراسات الاجتماعية في حياتي اليوميّة

٣ تعاوَن وخطِّط

تعاوَن مع زملائك لإعلان مبادرة بعنوان "قريتي/ منطقتي بلا أمّية" موضِّحًا أيّ نوع من الأمّية تسعى إلى محوه من خلال هذه المبادرة "الأبجدية أم المعلوماتية"، وما أهمّ الخطوات لتحقيق المبادرة. ثمّ اعرض ما توصّلت إليه مع زملائك أمام معلّم الفصل وأفراد أُسرتك في المنزل.

مهارات حياتية

التكامل بين المواد: الرياضيات

٤ لاحِظ وحلِّل

اِقرأ الجدول التالي، وقُم بتمثيل نسب الأمّية في رسم بياني خطّي، ثمّ أجِب عن الأسئلة.

العام	١٩٨٦	١٩٩٦	٢٠٠٦	٢٠١٧	٢٠٢٧
نسبة الأمّية في مصر	٤٩,٩	٣٩,٥	٢٩,٧	٢٥,٨	_____

مذكرات جاهزة
mozkratgahza.com
KTABYEG.COM

١. ضَع عنوانًا مناسبًا للرسم البياني.

معدلات انخفاض نسب الامية فى مصر

٢. في رأيك، أيّ سنوات تمثّل أعلى النسب وأيّها أقلّ النسب؟ ولماذا؟

الاعلى ١٩٨٦ ، والاقل المتوقع ٢٠٢٧ ، لجهود الدولة فى إنشاء المدارس وفصول محو الامية ومراكز تعليم الكبار

٣. ماذا تتوقّع عن نسبة الأمّية في مصر عام ٢٠٢٧م في ضوء جهود الدولة الواردة في الدرس؟

اتوقع انخفاض او القضاء على الامية نهائيا بسبب تضافر جهود الدولة للقضاء على الامية

٥ **اِقرأ وأجِب**

اهتمّ المصريون القدماء بتعليم أبنائهم فأنشأوا المدارس والجامعات وكانت جامعة "أون" أوّل جامعة في التاريخ، حيث كان يأتي إليها الطلاب من جميع أنحاء العالم.

١. دلِّل على اهتمام المصريين القدماء بالتعليم.

الاهتمام بتعليم أبنائهم - إنشاءالمدارس والجامعات - أول جامعة فى التاريخ (جامعة أون) .

٢. ما النتائج المترتّبة على اختراع المصريين القدماء للكتابة؟

سجلوا على المعابد والمخطوطات مظاهر حياتهم واخبارهم واحداثهم اليومية

٣.

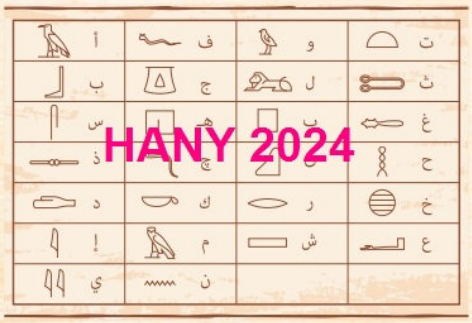

أُكتب اسمك واسم زميل لك بالهيروغليفية مستعينًا برموز الكتابة الهيروغليفية.

اكتب اسمك

رموز الكتابة الهيروغليفية

التفكير الناقد

٦ **فكِّر وأجِب**

١. اِستنتِج كيف تؤثّر الأمّية على الفرد والمجتمع.

تقلل من فرص الحصول على العمل - تساهم فى انتشار الجهل والخرافات بين الناس

٢. وجِّه كلمة إلى شخص غير متعلّم يرى صعوبة في التعلّم نتيجة لكبر سنّه، وأنّه لن يستفيد من محو أمّيته. **تعليمك يحميك من النصب والاحتيال فاغتنم الفرصة وتعلم**

٣. وضِّح رأيك في المبادرات التي تقوم بها الدولة للقضاء على الأمّية.

فصول محو الامية ومراكز تعليم الكبار ، ساعدت على انخفاض نسبة الامية وان شاء الله شوف يتم القضاء على الامية نهائيا بحلول عام ٢٠٣٠

تقييم ذاتي

اِرجِع إلى الأهداف المذكورة في بداية الدرس، وضَع علامة ✓ في المربّع المناسِب **لمدى تحقيقك للهدف**.

مذكرات جاهزة
mozkratgahza.com
KTABYEG.COM

لنتعلَّمْ من خلال التطبيق

الدرس الرابع نظام الحكم في بلدنا

HANY 2024

تحليل البيانات

١ **اِقرأ وأجِب**

اِقرأ الدرس مرّة أخرى، ثمّ أجِب.

١. حدِّد أوجه التشابه والاختلاف بين مهامّ حاكم الإقليم في مصر قديمًا والمحافظ حاليًّا مستعينًا بالجدول التالي.

أوجه المقارنة	مهام حاكم الإقليم	مهام المحافظ حاليًّا
أوجه التشابه	ادراة شئون الاقليم أو المحافظة ، حفظ الامن والنظام ، الاشراف على تنفيذ المشروعات	
أوجه الاختلاف	يعينه الملك	توفير فرص عمل ومتابعة جودة المرافق والخدمات يعينه رئيس الجمهورية

٢. ما الوظيفة المقابلة لوظيفة الوزير حاليًّا في نظام الحكم في مصر قديمًا؟

رؤساء الادارات

٣. ما أهمّيّة وجود نظام حكم ثابت في مصر منذ القدم؟

١- تحقيق القوة والرخاء لمصر عبر العصور

٢- ساعد على بناء الحضارة المصرية القديمة

٢ **اِقرأ وحلِّل**

اليمين الدستوري لعضو مجلس النواب

تنصّ المادّة (١٠٤) من الدستور المصري على: "يشترط أن يؤدّي العضو أمام مجلس النواب، قبل أن يباشر عمله، اليمين الدستوري لعضو مجلس النواب الآتية: أقسم بالله العظيم أن أحافظ مخلصًا على النظام الجمهوري، وأن أحترم الدستور والقانون، وأن أرعى مصالح الشعب رعاية كاملة، وأن أحافظ على استقلال الوطن ووحدة وسلامة أراضيه."

١. صِف شعورك وأنت تقرأ هذه المادّة.

الشعور بالفخر والاعتزاز بوطنى مصر

٢. ما أهمّيّة تضمين هذه المادّة في الدستور؟

تؤدى الى شعور عضو مجلس النواب بحجم العبء والمسئولية الملقاه على عاتقه

مذكرات جاهزة
mozkratgahza.com
KTABYEG.COM

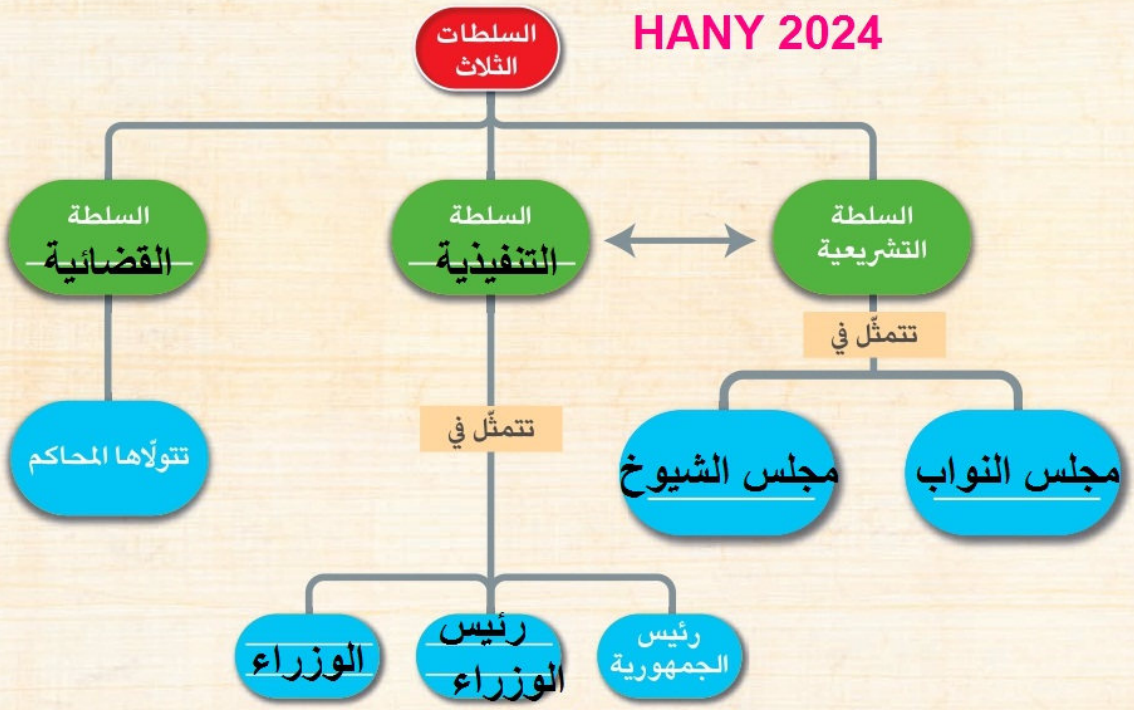

٣ حلِّل وأجِب

في ضوء دراستك لنظام الحكم في مصر، أكمِل الشكل التالي، ثمّ أجِب عن الأسئلة.

١. وضِّح العلاقة بين السلطة التنفيذية والسلطة التشريعية.

السلطة التنفيذية تقوم بأصدار القرارات وفقاً للقوانين التى تضعها السلطة التشريعية

٢. حدِّد مهامّ السلطة القضائية.

اصدار الاحكام فى ضوء القانون ليسود العدل

لنبحَث عن المعرفة

٤ لاحِظ وابحَث

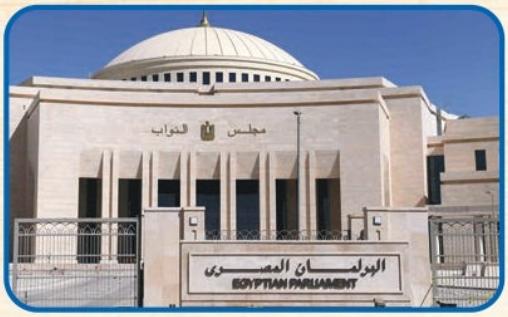

١. هذه صورة تمثّل المجلس المسئول عن سَنّ القوانين في مصر. حدِّد اسم المجلس.

مجلس النواب

٢. اِرجِع إلى الدستور المصري لعام ٢٠١٤م (المادّة ١٠١)، وحدِّد مهامّ المجلس التي لم ترد في الدرس.

يتولى مجلس النواب سلطة التشريع، وإقرار السياسة العامة للدولة، والخطة العامة للتنمية الاقتصادية، والاجتماعية، والموازنة العامة للدولة، ويمارس الرقابة على أعمال السلطة التنفيذية، وذلك كله على النحو المبين فى الدستور.

٣. في رأيك، ما أهمّيّة وجود هذا المجلس في الحياة السياسية في مصر؟

١- يعتبر سلطة رقابية لاعمال الحكومة
٢- سن القوانين فى الدولة

مذكرات جاهزة
mozkratgahza.com
KTABYEG.COM

HANY 2024

التفكير الناقد

٥ فكِّر وأجِب

أشارت المادّة (١٨٠) في الدستور المصري لعام ٢٠١٤ م إلى "تخصيص ربع عدد المقاعد في المجالس المحلّية في المحافظات للشباب دون سنّ خمس وثلاثين سنة، وربع العدد للمرأة، على ألّا تقلّ نسبة تمثيل العمال والفلاحين عن ٥٠٪ من إجمالي عدد المقاعد..."

١. في رأيك، ما أهمّيّة تحديد نسب كلّ من الشباب والنساء والعمال والفلاحين في الدستور المصري؟

تحقيق التوازن بين طوائف الشعب المصرى
دعم الحياة السياسية
التعددية والتنوع

٢. هل تمثيل المراة في المجالس المحلية ضروري؟ ولماذا؟

نعم ، لأنها جزء من المجتمع
وتحقيق المساواة بين الرجل والمرأه
وتحقيق التوازن الاجتماعى والسياسى

٦ فكِّر وطابِق

من الذي يتولّى كلّ مهمّة من المهامّ التالية؟ أُكتب "رئيس الجمهورية" أو "المحافظ" لتميّز بين مهامّ كلّ منهما.

١. الإشراف على توصيل الغاز الطبيعي إلى المنازل داخل المحافظة.
المحافظ

٢. متابعة إنشاء مدارس جديدة داخل كلّ محافظة.
المحافظ

٣. ضمان تحسين الخدمات في الدولة.
رئيس الجمهورية

٤. الحفاظ عل استقلال الوطن.
رئيس الجمهورية

٥. حفظ الأمن والاستقرار داخل المحافظة.
المحافظ

٦. الإشراف على كافة المشروعات القومية.
رئيس الجمهورية

مذكرات جاهزة
mozkratgahza.com
KTABYEG.COM

HANY 2024

المهارات الحياتية

٧ فكِّر واكتب

يتمّ في بداية كلّ عام دراسي إجراء انتخابات الفصل لاختيار أمين الفصل، ومساعده ومقرّري اللجان المختلفة (الاجتماعية والعلمية والثقافية والفنّية والرياضية) للقيام ببعض المهامّ الخاصّة بإدارة الفصل وغيرها. في ضوء هذه الفقرة، أجِب عمّا يلي:

١. هل تشارك في انتخابات الفصل؟ ولماذا؟

نعم أشارك فيها ، لأننى عضو من اعضاء الفصل

٢. ما أهمّيّة تعيين أمين الفصل ومساعده من خلال إجراء الانتخابات؟

ممارسة العملية الانتخابية للتدريب على ممارستها فيما بعد

٣. حدِّد بعض المهامّ التي يقوم بها أمين الفصل.

التعاون مع المكتب التنفيذى للفصل لانهاء الاعمال المكلفين بها

الدراسات الاجتماعية في حياتي اليوميّة

٨ فكِّر وأجِب بحسب تجربتك

تنصّ المادّة (١٣٨) من الدستور المصري لعام ٢٠١٤م على أنّ لكلّ مواطن أن يتقدّم بمقترحاته المكتوبة إلى مجلس النواب بشأن المسائل العامّة، وله أن يقدّم إلى المجلس شكاوى يحيلها إلى الوزراء المختصّين.

١. حدِّد المشكلات التي تواجهها محافظتك ويمكن لمجلس النواب الإسهام في حلّها.

محافظة القاهرة : تعانى من أرتفاع نسبة التلوث الهوائى والضوضائى بسبب الازدحام وادخنة السيارات والمصانع واستخدام مكبرات الصوت

٢. أُكتب رسالة إلى عضو مجلس النواب (الشعب) في منطقتك، وحدِّد له في رسالتك مشكلة موجودة في هذه المنطقة، وقدِّم له اقتراحات تساهم في حلّ هذه المشكلة.

التكامل بين المواد: اللغة العربية

سيادة النائب / ..... عن منطقة ..... الرجاء من سيادتكم رفع معاناة اهالى المنطقة من مشكلة التلوث الناتجة عن عوادم السيارات ومداخن المصانع وحرق القمامة حيث انها تؤدى الى مشكلات صحية للمواطنين بالمنطقة . مع العلم بأن الحلول فى سهلة جدا ويمكن تنفيذها مثال : استخدام السيارات التى تعمل بالغاز الطبيعى وتركيب مرشحات على مداخن المصانع

تقييم ذاتي

اِرجِع إلى الأهداف المذكورة في بداية الدرس، وضَع علامة ✓ في المربّع المناسِب لمدى تحقيقك للهدف.

مذكرات جاهزة
mozkratgahza.com
KTABYEG.COM

لنتعلَّمْ من خلال التطبيق

الدرس الأوّل تراثنا الوطني

التفكير الناقد

HANY 2024

١ فكِّر واكتب

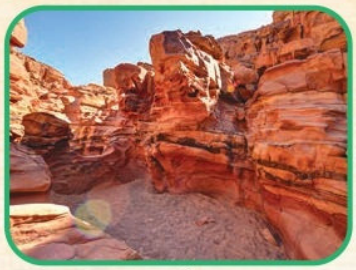

من خلال مشاهدتك للصور التالية، اكتب نوع التراث الذي تُعبّر عنه كلّ صورة، سواء أكان طبيعيًّا أم ثقافيًّا. برِّر إجابتك.

الوادي الملوَّن في سيناء

تراث طبيعى

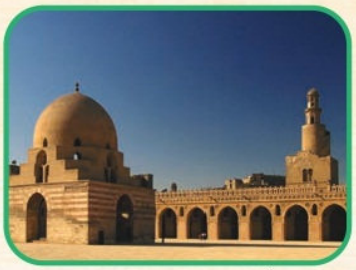

مسجد أحمد بن طولون في القاهرة

تراث ثقافى

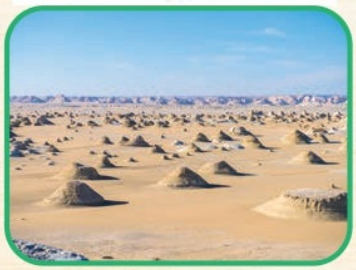

محميّة الصحراء البيضاء في الوادي الجديد

تراث طبيعى

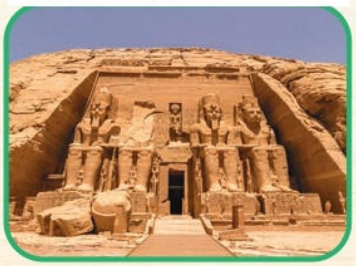

معبد أبو سمبل الكبير في أسوان

تراث ثقافى

لنبحَث عن المعرفة

٢ اِبحَث واقترِح

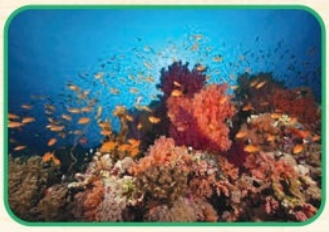

تقع **محميّة رأس محمد** جنوب سيناء عند التقاء خليج السويس وخليج العقبة، وتتميّز بوجود الشعاب المرجانية، والأسماك الملوّنة والسلاحف البحرية المهدّدة بالانقراض والأحياء المائية النادرة.

محميّة رأس محمد

١. اِستخدِم شبكة المعلومات الدولية (الإنترنت) للبحث عن المشكلات التي تهدّد محميّة رأس محمد، واقترِح بعض الوسائل للمحافظة عليها.

قيام بعض الصيادين بالصيد داخل المحمية
والحل تجريم الصيد بالمحمية

٢. في رأيك، ما أهمّيّة محميّة رأس محمد بالنسبة إلى الاقتصاد المصري؟

زيادة اعداد السائحين الوافدين الى مصر ، وزيادة الدخل القومى

مذكرات جاهزة
mozkratgahza.com
KTABYEG.COM

٣ فكِّر واكتب

اِختَر موقعًا من مواقع التراث الوطني تودّ زيارته، وأعِدّ مخطّطًا لرحلة إلى هذا الموقع، ثمّ أجِب عن الأسئلة التالية:

١. إلى أين ستذهب؟ معبد الكرنك بالاقصر

٢. هل الموقع الذي اخترته هو من مواقع التراث الطبيعي أم الثقافي؟ ولماذا؟

تراث ثقافى : لأنه من صنع الانسان وهو تراث أثرى له قيمة عظيمة

٣. صِف ما سوف تراه في ذلك الموقع.

طريق الكباش - البحيرة المقدسة - المسلات - تمثال رمسيس الثانى - بهو الاعمدة

٤. اِقترِح أفكارًا للترويج لهذا الموقع والتوعية بأهمّيّته لجذب السيّاح إليه.

عمل ملصقات على عربات السكك الحديدية والمترو وتنظيم الرحلات وعمل البومات للصور

٤ فكِّر وأجِب بحسب تجربتك

مسار العائلة المقدسة

مسار رحلة العائلة المقدسة ين
بطش حاكم فلسطين ويضمّ ٥
أسيوط، ويحتوي كلّ موقع حلّ
أو أديرة أو آبار مياه وغيرها. و
العالم أجمع وقد قامت الدولة ب
بالإضافة إلى تطوير الخدمات ال
في تسجيل ملف الاحتفالات الم
المادي للإنسانية في منظّمة اليو

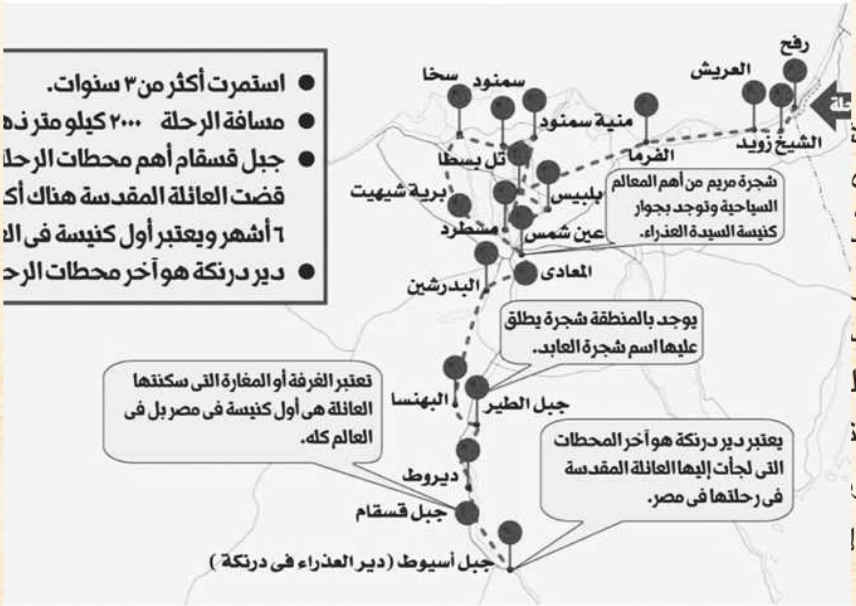

١. في رأيك، ما أهمّية إدراج ال
الثقافي لليونسكو؟

تعريف العالم بمسار العائلة المقدسة وتنشيط السياحة الدينية فى مصر وبالتالى زيادة اعداد السائحين الوافدين لمصر وزيادة الدخل القومى

٢. اِستخدِم موقع خريطة مشروعات مصر وتعرّف على مشروعات تطوير مسار العائلة المقدسة ولخِّصها بأسلوبك موضِّحًا أهمّية هذه المشروعات للنشاط السياحي.

تقييم ذاتي

اِرجِع إلى الأهداف المذكورة في بداية الدرس، وضَع علامة ✓ في المربّع المناسِب لمدى تحقيقك للهدف.

مذكرات جاهزة
mozkratgahza.com
KTABYEG.COM

الدرس الثاني الأماكن التراثية في بلدنا

HANY 2024

لنتعمَّقْ في الفهم

١ اِبحَث وقارِن

طريق الكباش: هو طريق أنشأه المصريون القدماء لإقامة الاحتفالات الكبرى الملكية والدينية ويبلغ طوله ٢٧٠٠ متر وعرضه أقلّ من ٧٠ مترًا، ويربط بين معبد الكرنك شمالًا ومعبد الأقصر جنوبًا. والطريق كلّه مزيّن على الجانبَين بتماثيل على هيئة كباش في وضعية أبو الهول. وقد تمّ إعادة افتتاح هذا الطريق في حفل كبير حضرته وفود من دول متعدّدة وممثّلون لمنظّمة اليونسكو، ويرى كثير من الخبراء في مجال السياحة أنّ الأقصر أصبحت أفضل مكان للسياحة الثقافية بلا منازع بعد اكتمال طريق الكباش.

اِستعِن بأحد مصادر التعلّم، وقارِن بين طريق الكباش قبل وبعد التطوير.

طريق الكباش قبل التطوير	طريق الكباش بعد التطوير
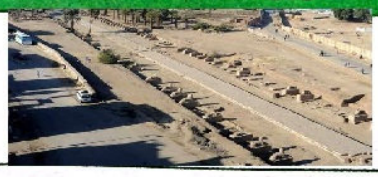	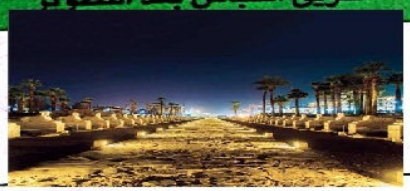

لعل ما يدهشك حقًا، أن هذا الطريق كان مدفونًا بالكامل؛ حيث شُيدت عليه المباني والمدارس، فقامت عليه حياة كاملة، إلا أن الحكومة المصرية -بعد اكتشافه- بذلت جهدًا كبيرًا، ووفرت بديلًا للأهالي لنقلهم من هذه المنطقة، مقابل ترميمه الطريق بالشكل المثالي.

استغرق ذلك حوالي ٧٢ عامًا؛ إذ بدأ اكتشاف الحفائر الخاصة بالطريق في عام ١٩٤٩ بإجمالي ٨ كباش، ثم توالت عمليات الحفائر؛ ليتضح أنه هو طريق الكباش الكبير، ثم استمرت الاكتشافات حتى قبل انطلاق الاحتفالية في نوفمبر ٢٠٢١؛ باكتشاف المزيد من القطع الأثرية المتعلقة بهذه المنطقة.

ومنذ عام ١٩٨٤ حتى عام ٢٠٠٠، تم تحديد مسار الممشى بالكامل، أما مشروع التطوير فقد بدأ فعليًا في عام ٢٠٠٧، ثم توقف في عام ٢٠١١، ثم يُستأنف فيه العمل منذ عام ٢٠١٧ وحتى عام ٢٠٢١.

التفكير الناقد

٢ اِقرأ وأجِب

تؤثّر التغيّرات المناخية في مواقع التراث العالمي. فقد أشار تقرير اليونسكو عن التراث العالمي والسياحة في ظلّ التغيّرات المناخية إلى أنّ ٣١ موقعًا طبيعيًّا وثقافيًّا على قائمة التراث العالمي في دول مختلفة، معرّض للخطر بسبب درجات الحرارة المتزايدة، وذوبان الجليد، وارتفاع منسوب المياه، والأحوال الجوّية القاسية، والجفاف، وحرائق الغابات المتزايدة.

١. في رأيك، لماذا ظلّت آثار مصر خالدة رغم مرور آلاف السنين عليها؟

بسبب اعتدال المناخ وعدم تعرض مصر لاى كوارث طبيعية تؤثر على المناطق الاثرية والطبيعية

٢. اِستعِن بشبكة المعلومات الدولية (الإنترنت)، وحدِّد أسماء بعض الأماكن التراثية المعرّضة لخطر التغيّرات المناخية.

منطقة أبو مينا فى مصر - مدينة سامراء بالعراق - مدينة البندقية فى ايطاليا

٣. اِقترِح أفكارًا للحفاظ على المواقع الأثرية والتراثية من التغيّرات المناخية.

ترميم المتهالك منها - توفير الحماية للمعرض منها للخطر - نقل المهدد بالانقراض إلى أماكن أخرى

مذكرات جاهزة
mozkratgahza.com
KTABYEG.COM

HANY2024

الكتابة الإبداعية

٣ أُكتب وعبِّر

أُكتب رسالة تطلب فيها من منظّمة اليونسكو إدراج موقع تراث طبيعي أو ثقافي في مصر ضمن قائمة مواقع التراث العالمي، موضِّحًا أسباب إدراجه.

المتحف المصرى بالقاهرة

»المتحف هو أول متحف قومي بمنطقة الشرق الأوسط، ويضم أكبر وأهم الكنوز الأثرية للحضارة المصرية القديمة، ولعب دوراً مهماً في تثقيف ونشر الوعي الأثري لمختلف فئات المجتمع المصري، حيث يضم مكتبة ووثائق وكتباً نادرة في مجال علم المصريات، مما يجعله مصدراً مهماً للتراث.«

الدراسات الاجتماعية في حياتي اليوميّة

٤ اِقرأ وأجِب بحسب تجربتك

١. ما الدولة التي تودّ السفر إليها؟

سوريا

٢. ما المواقع التراثية الموجودة في هذه الدولة؟

تضم سوريا ستة مواقع مصنفة في التراث العالمي وهي دمشق القديمة وحلب القديمة ومدينة بصرى القديمة وقلعة الحصن وموقع تدمر والقرى القديمة في شمال سوريا.

٣.

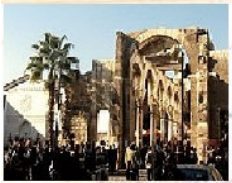

اِختر احد المواقع التراثيه وصِفه.

تأسّست مدينة دمشق في القرن الثالث ق. م. وهي إحدى أقدم المدن في منطقة الشرق الأوسط. ازدهرت فيها الصناعات الحرفية في خلال العصور الوسطى، لا سيّما صناعة السيوف والأشرطة المخرّمة. وتضمّ المدينة اليوم حوالى ١٢٥ معلماً تاريخياً، أحدها، لا بل ربّما أكثرها إبهاراً، هو الجامع الأمويّ الكبير الذي بُني في القرن الثامن الميلادي فوق أطلال مقام آشوريّ.

٤. هل يندرج هذا الموقع التراثي في قائمة اليونسكو للتراث العالمي؟

نعم تم التسجيل بالقائمة عام ١٩٧٩

تقييم ذاتي

اِرجِع إلى الأهداف المذكورة في بداية الدرس، وضَع علامة ✓ في المربّع المناسِب لمدى تحقيقك للهدف.

مذكرات جاهزة
mozkratgahza.com
KTABYEG.COM

لنتعلَّمْ من خلال التطبيق

الدرس الثالث الأماكن السياحية والأثرية في بلدنا

تحليل البيانات

HANY 2024

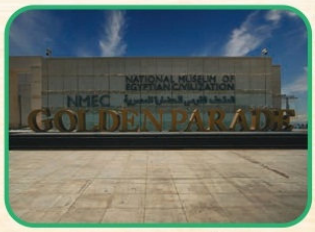

المتحف القومي للحضارة المصرية

١ اِقرأ وفكِّر واكتب

يُعدّ المتحف القومي للحضارة المصرية هو الأوّل من نوعه في مصر والعالم العربي، حيث يقدّم المتحف نظرة شاملة على الحضارة المصرية، وذلك عن طريق عرض قطع أثرية تساعد الزائر على فهم الحضارة المصرية عبر العصور المختلفة من العصر المصري القديم واليوناني والروماني والقبطي والإسلامي إلى العصر الحديث والمعاصر. يقع المتحف في قلب مدينة الفسطاط في القاهرة، وقد تمّ افتتاحه في اليوم العالمي للتراث الموافق ١٨ أبريل ٢٠٢١ م.

١.

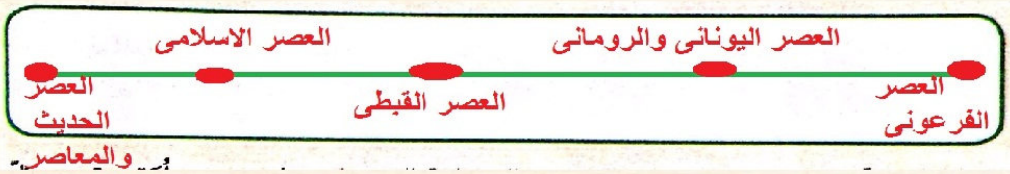

صمِّم مخطّطًا زمنيًّا يمثّل العصور التاريخية المختلفة التي مرّت بها مصر.

٢. تعبّر كلّ صورة عن عصر من العصور التاريخية المختلفة التي مرّت بها مصر. أُكتب تحت كلّ صورة العصر الذي تعبّر عنه أو تنتمي إليه.

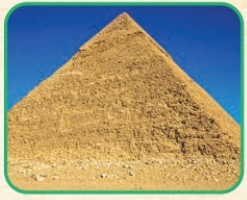

الهرم الأكبر في الجيزة

العصر الفرعونى

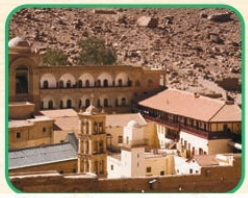

دير سانت كاترين في جنوب سيناء

العصر القبطى

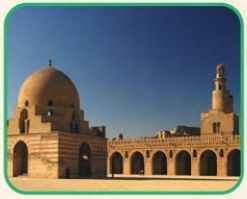

جامع أحمد بن طولون في القاهرة

العصر الاسلامى

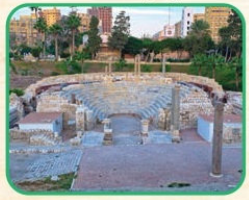

المسرح الروماني في الإسكندرية

العصر الرومانى

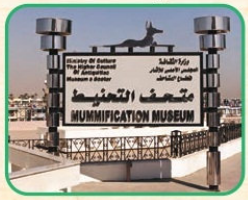

متحف التحنيط في الأقصر

العصر الحديث والمعاصر

مذكرات جاهزة
mozkratgahza.com
KTABYEG.COM

لنبحَث عن المعرفة

HANY 2024

٢ اِبحَث وأكمِل

١. يوضّح الجدول التالي بعض الأماكن السياحية والأثرية في مصر. اِستعِن بموقع وزارة السياحة والآثار المصرية لاستكمال المعلومات فى الجدول.

الموقع السياحي / الأثر	ماذا يجذب السيّاح إليه؟	ما أهمّيّته بالنسبة إلى مصر؟
شواطئ البحر الأحمر	الاستمتاع بالشّعاب المرجانية، وممارسة رياضة الغوص.	تنشيط السياحة وزيادة الدخل القومي.
معبد أبو سمبل في أسوان	تمثال رمسيس الثانى الاعمدة الضخمة	جذب السياح من جميع انحاء العالم
دير المحرّق في أسيوط	الهيكل المقدس سكنته العائلة المقدسة عند حضورها الى مصر	مزار دينى مسيحى هام جدا
جامع الأزهر الشريف في القاهرة	الزخارف المعمارية الاسلامية	يعتبر اول جامعة اسلامية فى العالم
المتحف المصري في القاهرة	يحتوى على مجموعة كبيرة من القطع الاثرية	الحفاظ على القطع الاثرية وعرضها للسياح

٢. صمِّم جدولًا مماثلًا للجدول السابق عن المواقع السياحية والأثرية في محافظتك. اُذكر موقعًا سياحيًّا طبيعيًّا واحدًا، وموقعًا أثريًّا يمثّل كلّ عصر من العصور التاريخية، إذا كان ذلك ممكنًا.

مشروعي الصغير

التكامل بين المواد: التربية الفنّية

٣ اِختَر وارسم

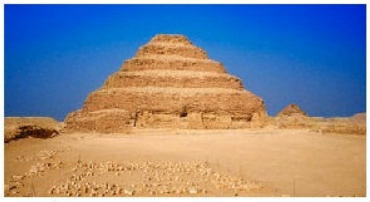

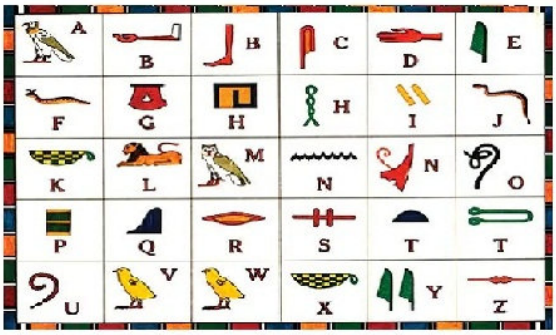

يوجد في مصر العديد من الآثار التي ترجع إلى العصور التاريخية المختلفة. اِختَر أحد الآثار، واستعِن بشبكة المعلومات الدولية (الإنترنت)، وارسم هذا الأثر، واكتب اسمه مستخدمًا رموز الكتابة الهيروغليفية في صفحة (٢٥)، ثمّ اكتب معلومة عنه.

هرم سقارة المدرج

اكتب بنفسك

مذكرات جاهزة
mozkratgahza.com
KTABYEG.COM

لنتعلَّمْ من خلال التطبيق

الدرس الثالث الأماكن السياحية والأثرية في بلدنا

HANY 2024

٤ لاحِظ قارِن

أمامك صور لعدد من الأماكن السياحية الموجودة في مصر وفي دول أخرى. بالاستعانة بشبكة المعلومات الدولية، حدِّد أوجه التشابه والاختلاف بين كلّ مكان في مصر والمكان الذي يقابله في دولة أخرى.

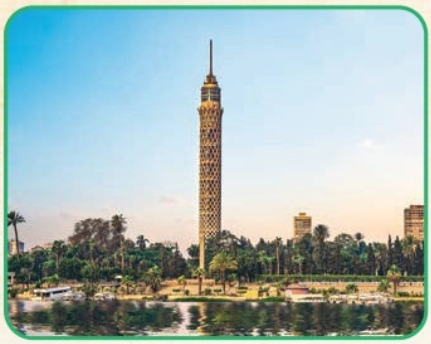

برج القاهرة

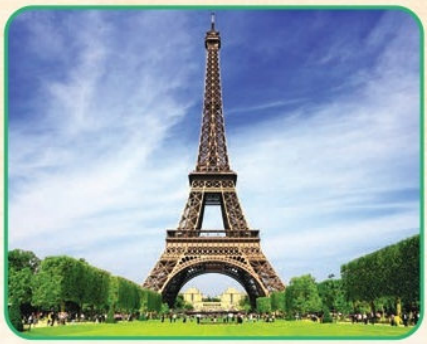

برج إيفل في فرنسا

التشابه : كلاهما تراث ثقافى

الاختلاف : الشكل والتصميم وتاريخ الانشاء

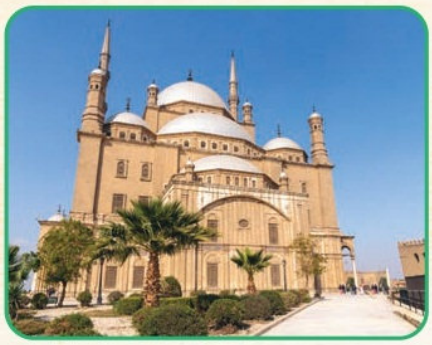

جامع محمد علي في القلعة في القاهرة

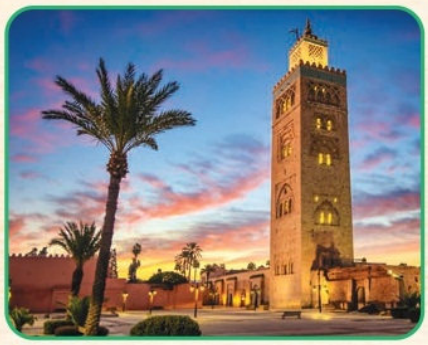

جامع الكتبية في مراكش في المغرب

التشابه : معالم اثرية اسلامية (تراث ثقافى)

الاختلاف : التصميم المعمارى والبناء

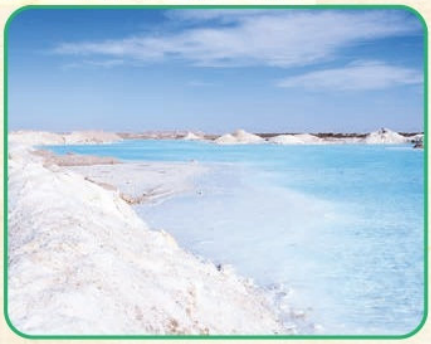

بحيرة المِلح في سيوة

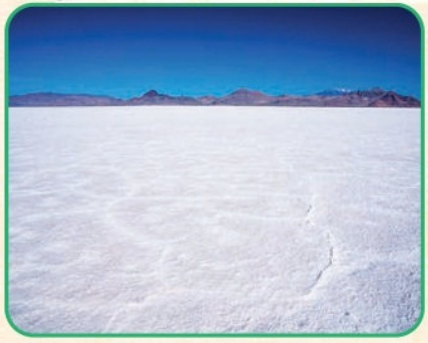

مسطَّحات بونفيل المِلحية في ولاية يوتا الأمريكية

التشابه : كلاهما تراث طبيعى

الاختلاف : كل منهم فى دولة

مذكرات جاهزة
mozkratgahza.com
KTABYEG.COM

الكتابة الإبداعية

HANY 2024

التكامل بين المواد | الفنون واللغة العربية

٥ فكِّر واكتب

ألِّف مسرحية من فصل واحد عن قصّة أثر، وليكن "نقل تمثال رمسيس الثاني من ميدان رمسيس إلى المتحف المصري الكبير"، متّبعًا الخطوات التالية:

١. جمع بعض المعلومات عن المَعلَم الأثري، مثل تاريخه، وموقعه.

٢. تحديد الشخصيات التي ستتضمّنها المسرحية وكتابة دور كلّ شخصية.

٣. كتابة نصّ المسرحية.

٤. عرض المسرحية أمام الفصل أو المدرسة.

٦ فكِّر وصمِّم

التكامل بين المواد | تكنولوجيا المعلومات والاتصالات

يريد حسام دعوة صديقه بيتر مرّة أخرى لزيارة أماكن سياحية وأثرية في مصر، ساعِد حسام وحدِّد تلك الأماكن، وصمِّم مطويّة إلكترونية مصوّرة لإرسالها إلى صديقه لتعريفه بتلك المناطق وأهمّيّتها.

الدراسات الاجتماعية في حياتي اليوميّة

٧ فكِّر وأجِب بحسب تجربتك

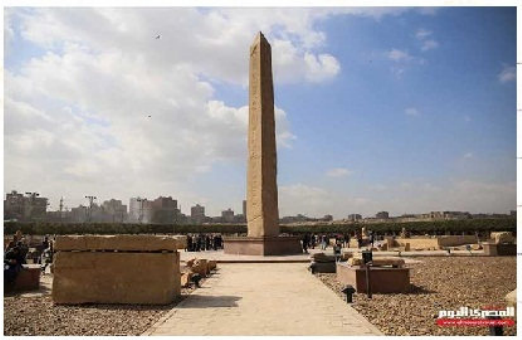

ما أقرب مَعلَم أثري إلى المنطقة التي تسكن فيها؟ كيف يمكن أن تساعد في الحفاظ عليه؟ كيف يمكنك أن تقنع الآخرين بزيارته؟

* مسلة سنوسرت الاول بالمطرية
* احافظ عليه من التخريب او إلقاء القمامة او الكتابة على الاثار
* ارسال صور للمنطقة لتشجيعهم على الحضور

تقييم ذاتي

اِرجِع إلى الأهداف المذكورة في بداية الدرس، وضَع علامة ✓ في المربّع المناسِب **لمدى تحقيقك للهدف**.

مذكرات جاهزة
mozkratgahza.com
KTABYEG.COM

لنتعلَّمْ من خلال التطبيق

الدرس الرابع السياحة واقتصاد بلدنا

HANY 2024

التفكير الناقد

١ فكِّر وصنِّف

١. صنِّف الأماكن والمزارات السياحية في الجدول التالي بحسب نوع السياحة: رياضة الغوص في البحر الأحمر - البطولة العالمية للإسكواش - مهرجان الإسكندرية السينمائي - معرض القاهرة الدولي للكتاب - المتحف القبطي - مكتبة الإسكندرية - حمّامات كليوباترا - مؤتمر شباب العالم في شرم الشيخ - مهرجان الإسماعيلية - دار الأوبرا - عيون موسى.

سياحة ترفيهية	سياحة المؤتمرات والمهرجانات	سياحة علاجية	سياحة ثقافية
١- رياضة الغوص فى البحر الاحمر ٢- حمامات كليوباترا ٣- البطولة العالمية للاسكواش	١- مهرجان الاسكندرية السينمائى ٢- مؤتمر شباب العالم فى شرم الشيخ ٣- مهرجان الاسماعيلية	عيون موسى	١- معرض القاهرة الدولى للكتاب ٢- المتحف القبطى ٣- مكتبة الاسكندرية ٤- دار الاوبرا

٢. تُعدّ شبه جزيرة سيناء من مناطق الجذب السياحي المهمّة. إذا فكّرت في رحلة إلى شرم الشيخ ودهب. فما نوع السياحة التي يمكنك الاستمتاع بها؟ وما أهمّ المزارات السياحية التي يمكنك زيارتها في هذه المدن؟

سياحة ترفيهية - محمية راس محمد - دير سانت كاترين

٣. إذا كان في محافظتك مواقع سياحية جيّدة، فكيف تساهم في الدعوة إلى زيارتها؟

عن طريق عرض صور وفيديوهات فى الاماكن العامة ومحطات المترو

٤. شهدت محافظة الأقصر اهتمامًا كبيرًا بترميم آثارها ومتاحفها خلال السنوات الماضية حفاظًا على التراث. اِستعِن بموقع وزارة السياحة والآثار أو موقع محافظة الأقصر، وابحث عن أهمّ المعالِم الأثرية والمتاحف التي شهدت أعمال ترميم وتطوير في المحافظة.

تطوير طريق الكباش الذى يربط بين معبد الكرنك ومعبد الاقصر

الدراسات الاجتماعية في حياتي اليوميّة

٢ فكِّر وأجِب بحسب تجربتك

أُكتب مقترحاتك للدور الذي يمكن لمدرستك أن تقوم به في تنشيط السياحة المستدامة في محافظتك واعرضها على معلّمك وزملائك، ثمّ انشرها على موقع التواصل الاجتماعي الخاصّ بك أو بالمدرسة أو بالمحافظة.

تنظيم الرحلات المدرسية - تصميم مجسمات - عمل البومات صور - إنشاء فيديوهات - المشاركة فى حملات النظافة التطوعية

مذكرات جاهزة
mozkratgahza.com
KTABYEG.COM

مشروعي الصغير

HANY 2024

٣ فكِّر وصمِّم

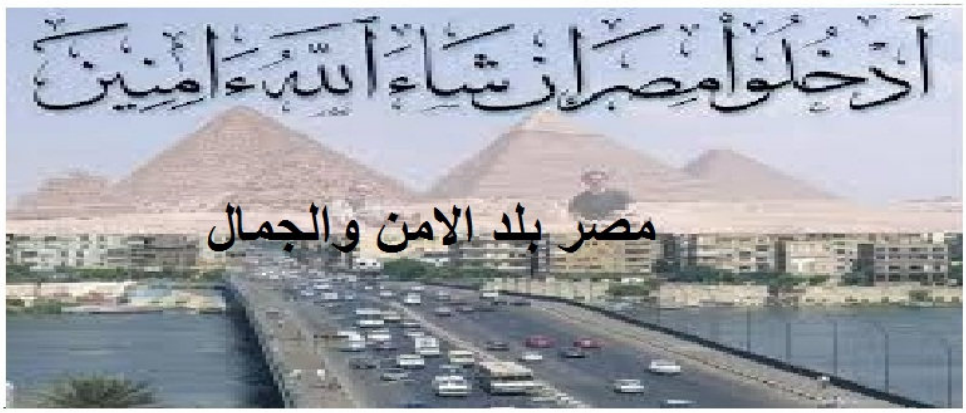

صمِّم مُلصَقًا إعلانيًّا ترويجيًّا ورقيًّا أو إلكترونيًّا، مستخدمًا عبارة "مصر بلد الأمن والجمال" للدعوة إلى زيارة مصر.

٤ فكِّر واكتب

المدوّنة العالمية لأخلاقيات السياحة

السياحة المسؤولة هي السياحة التي تتم وفقا لمبادئ عدالة اجتماعية واقتصادية مع احترام كامل تجاه البيئة والثقافة المستضيفة.

قامت منظّمة السياحة العالمية بإصدار المدوّنة العالمية لأخلاقيات السياحة، وتتضمّن عشرة مبادئ أساسية تستهدف تحقيق السياحة المستدامة التي تعود بالنفع على المجتمع وتقلّل من الآثار السلبية التي قد تنتج عن ممارسات غير مسئولة تضرّ بالمجتمعات وتراثها، وأكّدت المدوّنة على دور السياحة في مجال التفاهم والاحترام المتبادل بين الشعوب والمجتمعات، وضرورة مراعاة الأنشطة السياحية للمساواة بين الرجل والمرأة ولحقوق ذوي الاحتياجات الخاصّة والأطفال والشيوخ، وضرورة التعاون مع الجهات الحكومية من أجل أمن وسلامة السائحين.

١. ما المقصود بالسياحة المستدامة والمسئولة؟

السياحة المستدامة هي السياحة التي تراعي تمامًا آثارها الاقتصادية والاجتماعية والبيئية الحالية والمستقبلية

٢. في رأيك، ما أهمّيّة وجود مدوّنة لأخلاقيات السياحة تلتزم بها كافّة الدول؟

التقليل الي ادني حد ممكن من الآثار السلبية للسياحة علي البيئة المحلية والتراث الثقافي والاستفادة الي اقصي حد ممكن من السياحة للحد من الفقر.

٣. اِستخدِم شبكة المعلومات الدولية (الإنترنت)، وابحث عن المدوّنة العالمية لأخلاقيات السياحة، وحدِّد المبادئ التي أثارت اهتمامك.

ومن أهم بنود المدونة العالمية لاخلاقيات السياحة المادة ٥-٢ والتي تنص صراحة علي ضرورة تطبيق سياسات من شأنها المساعدة في رفع مستوي معيشة سكان المناطق التي يقصدها السائح وهو من الأمور ذات الأهمية البالغة بالنسبة للمحتاجين والطبقات الفقيرة.

تقييم ذاتي

اِرجِع إلى الأهداف المذكورة في بداية الدرس، وضَع علامة ✓ في المربّع المناسِب لمدى تحقيقك للهدف.

مذكرات جاهزة
mozkratgahza.com
KTABYEG.COM

لنتعلَّمْ من خلال التطبيق

الدرس الخامس مسئوليتنا نحو تراث بلدنا

التفكير الناقد

التكامل بين المواد: التربية الفنّية والإعلام التربوي وتكنولوجيا المعلومات والاتّصالات

HANY2024

١ اِقرأ وأجِب

تهدف خطّة الدولة لتطوير منطقة الأهرامات إلى استرجاع الصورة التاريخية للمنطقة وتعظيم قيمتها الأثرية، عن طريق تحويل المنطقة إلى متحف مفتوح، و إقامة الفنادق، وتوفير الخدمات السياحية فيها، وتطوير المنطقة المحيطة لتشمل تحسين المداخل والطرق المؤدّية إليها، وإنشاء ممشى سياحي فيها.

١. قارِن بين منطقة الأهرامات قبل التطوير وبعده.

قبل : عدم وجود خدمات سياحية ، سوء الطرق المؤديه للمنطقة ، الزحام المرورى

بعد : توفير الخدمات السياحية ، تحسين المداخل والمخارج والطرق المؤدية الى المنطقة ، ازالة العشوائيات المجاورة

٢. فسِّر ضرورة تطوير منطقة الأهرامات فى الجيزة.

استرجاع الشكل الجمالى للمنطقة ، زيادة قيمتها التاريخية والاثرية والثقافية ، الحفاظ عليها من التدهور

٣. توقع كيف سيكون لأعمال تطوير منطقة الأهرامات في الجيزة أثر إيجابي في مستقبل السياحة لمصر.

زيادة اعداد السياح الوافدين الى مصر ، زيادة الدخل القومى ، زيادة فرص العمل، الحصول على العملات الاجنبية

٤. في رأيك، ما الأعمال التي يمكن إضافتها إلى منطقة الأهرامات في الجيزة والتي تساعد في تطويرها؟

توفير مواصلات داخلية للتنقل بين الاهرامات ، منع الباعة الجائلين داخل الاهرامات

٥. صمِّم مطويّة ورقية أو إلكترونية للترويج سياحيًّا لمنطقة الأهرامات بعد تطويرها.

لنبحَث عن المعرفة

٢ اِبحَث واكتب

اِستخدِم مصادر المعرفة المختلفة لإجراء بحث عن موقعَين تمّ ترميمهما من بين هذه المواقع: مقبرة الملك زوسر، طريق الكباش، الجامع الأزهر، أهرامات الجيزة، شارع المعز، ثمّ استكمِل

اسم الموقع	تاريخ بنائه	أهمّيته	سبب ترميمه
الجامع الازهر	تأسس عام ٣٥٩ هجرية ٩٧٠ ميلادية	اكبر جامعة اسلامية فى العالم	تصحيح الترميم الخاطئ الذى حدث عام ١٩٩٨ م
طريق الكباش	بدأ بناء طريق الكباش خلال عصر الدولة الحديثة واكتمل في عهد حاكم الأسرة الثلاثون نختنبو الأول (٣٨٠-٣٦٢ قبل الميلاد)	يربط بين معبد الكرنك ومعبد الأقصر وهو من المزارات السياحية الهامة	لانه طريق مواكب الآلهة فى مصر القديمة

٣ شا

كار

للح

ثمّ

١ - يبدأ موكب نقل المومياوات من المتحف المصري بميدان التحرير وينتهي في المتحف القومي للحضارة بمنطقة الفسطاط.
٢ - تبدأ احتفالية موكب نقل المومياوات الملكية في السادسة من مساء اليوم السبت.
٣ - تبدأ الاحتفالية بعروض لفتيات يرتدين ازياء فرعونية من داخل المتحف المصري بميدان التحرير.
٤ - سيتم وضع المومياوات الملكية داخل ٢٢ عربة، لـ ٢٢ ملكا، بحيث تحمل كل عربة ملكا.
٥ - كل عربة من أصل ٢٢ عليها اسم الملك الذي تحمله بثلاث لغات.
٦ - سوف تتحرك عربات نقل المومياوات في عرض حول مسلة ميدان التحرير، وفي هذه اللحظة يلتقي رمسيس الثاني بمسلته عقب ٣ آلاف عام افترقا خلالهما، وبذلك يبدأ الافتتاح الرسمي لميدان التحرير والمسلة والأريج كباش.
٧ - يبدأ تحرك موكب نقل المومياوات الملكية بداية من ميدان التحرير ثم ميدان سيمون بوليفار، إلى كورنيش نهر النيل، ويستمر الموكب في السير من خلال جاردن سيتي، ثم السرور من شارع قصر النيل والنيل، وصولا بسور مجرى العيون.
٨ - تختتم رحلة موكب المومياوات الملكية داخل المتحف القومي للحضارة بالفسطاط.
٩ - يستقبل الرئيس عبد الفتاح السيسي موكب نقل المومياوات داخل متحف الحضارة من خلال احتفالية ضخمة تضم ضيوف من جميع دول العالم.
١٠ - سيتم عرض المومياوات الملكية في متحف الحضارة بشكل نهائي عقب ١٤ يوما.

مذكرات جاهزة
mozkratgahza.com
KTABYEG.COM

لنتعمَّقْ في الفهم

HANY 2024

٤ ميِّز وصنِّف

اِقرأ المواقف التالية، ثمّ حدِّد أيًّا منها يُعدّ موقفًا إيجابيًّا وأيًّا منها يُعدّ موقفًا سلبيًّا، موضِّحًا السبب.

الموقف	إيجابي	سلبي	السبب
تصميم مُلصَقات دعائية للترويج للمواقع الأثرية والسياحية في مصر.	ايجابى		تنشيط السياحة
المبالغة في أسعارالهدايا التذكارية التي تُباع للسيّاح.		سلبى	يعتبر استغلال للسياح
حُسن معاملة السيّاح في المواقع الأثرية والتراثية.	ايجابى		يعطى انطباع جيد عن الشعب المصرى
الكتابة على بعض القطع الأثرية.		سلبى	يؤدى الى تشوية الاثار وتخريبها
اتّباع القواعد والإرشادات الخاصّة بزيارة المناطق الأثرية.	ايجابى		للحفاظ على النظام
عدم اتّباع إرشادات التقاط الصور بجانب القطع الأثرية.		سلبى	يؤدى الى التاثير السلبى على الاثار وتدهورها
الإنصات لشرح مرشدي المتاحف.	ايجابى		الاستفادة من المعلومات
نقل معلومات عن بعض الآثار المصرية من مواقع التواصل الاجتماعي.		سلبى	اغلبها غير دقيقة

الدراسات الاجتماعية في حياتي اليوميّة

التكامل بين المواد: اللغتان العربية والإنجليزية

٥ فكِّر وأجِب بحسب تجربتك

الأخلاق الجميلة للشعب المصري من الأسباب المهمّة لزيارة السيّاح مصر.

١. وضِّح كيف يمكن أن يساهم كلّ واحد منّا في زيادة أعداد السيّاح في مصر.

عن طريق حسن المعاملة ، عدم المغالاه فى الاسعار ، الترحيب بالسياح

٢. أُكتب كلمة ترحيب للسيّاح الأجانب باللغة الإنجليزية.

اهلا بك ومرحبا، اجمل شئ حدث لى اليوم اني رأيتك.

.Hello and welcome, the best thing that happened to me today is that I saw you

تقييم ذاتي

اِرجِع إلى الأهداف المذكورة في بداية الدرس، وضَع علامة ✓ في المربّع المناسِب لمدى تحقيقك للهدف.

مذكرات جاهزة
mozkratgahza.com
KTABYEG.COM

هيئات مؤثِّرة في المجتمع المصري

الجهاز المركزي للتعبئة العامّة والإحصاء

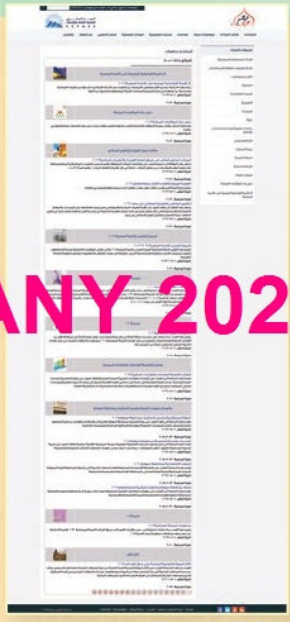

الصفحة الرسمية للجهاز المركزي للتعبئة العامّة والإحصاء

HANY 2024

اهتمّت مصر على مدار تاريخها الطويل بالجوانب الإحصائية والبيانات والمعلومات، فقد قام المصريون القدماء بعدّ السكّان وإحصاء الموارد، وامتدادًا لأهمّيّة الإحصاء في تحقيق التنمية الشاملة، قامت مصر بإنشاء **الجهاز المركزي للتعبئة العامّة والإحصاء** في عام ١٩٦٤م كهيئة مستقلّة تابعة لرئاسة الجمهورية مباشرة، وللجهاز فروع على مستوى الجمهورية.

ويقوم الجهاز بجمع البيانات ومعالجتها وتحليلها ونشر الإحصاءات والتقارير السنوية الخاصّة بالدولة، ومن أهمّ مسؤلياته القومية إجراء التعدادات السكّانية كلّ عشر سنوات وكان آخر تعداد عام ٢٠١٧ م، وتقوم كافّة الجهات الحكومية والخاصّة بتوفير كافّة البيانات والإحصاءات التي تساعد الجهاز على إتمام مهامّه القومية. ووفقًا للقانون، لا يجوز لأيّ وزارة أو هيئة أو فرد في الدولة أن ينشر بيانات أو معلومات إحصائية إلّا بالاستناد إلى إحصاءات الجهاز المركزي للتعبئة العامّة والإحصاء.

التفكير الناقد

١. فيما تُستخدم إحصاءات الجهاز المركزي للتعبئة العامّة والإحصاء؟ ومن يستخدمها؟

للتعرف على اعداد السكان والموارد المتاحة ويستخدمها الوزارات والهيئات والافراد

٢. لماذا تعتقد أنّه من المهمّ الحصول على بيانات وإحصاءات دقيقة وموثوقة؟ وكيف يساعد الجهاز المركزي للتعبئة العامّة والإحصاء في توفير البيانات؟

حتى يتم تحليل البيانات ومعالجتها بصورة صحيحة ، يقوم الجهاز بنشر الاحصاءات والتقارير السنوية

٣. اِستنتِج العلاقة بين الجهاز المركزي للتعبئة العامّة والإحصاء وتحقيق التنمية الشاملة في مصر.

عن طريق تحليل البيانات ومعالجتها يتم توفير احتياجات المواطنين فى المحاضر والمستقبل

تجربة شخصية

١. اِستخدِم الموقع الإلكتروني للجهاز المركزي للتعبئة العامّة والإحصاء، وحدِّد أهمّ ما يلفت انتباهك في الموقع.

وجود الساعة السكانية على الصفحة الرئيسية

٢. في رأيك، من سيكون أكثر المهتمّين بما وجدته من معلومات؟ كيف يمكن أن يستخدموا هذه المعلومات؟

جميع افراد الشعب المصرى ، التعرف على اعداد السكان حاليا

٣. وجِّه ثلاثة أسئلة تودّ طرحها على المسئولين في الجهاز المركزي للتعبئة العامّة والإحصاء.

١- لماذا لا يتم وضع ساعة سكانية فى الميادين العامة ؟
٢- لماذا لا يتم طبع الاحصاءات السنوية وتوزيعها على المدارس والجامعات ؟
٣- لماذا لا يتم عمل رحلات مدرسية الى مقر الجهاز المركزى للتعبئة العامة والاحصاء؟

مذكرات جاهزة
mozkratgahza.com
KTABYEG.COM

هيئات مؤثِّرة في المجتمع المصري

منظّمة اليونسكو

HANY 2024

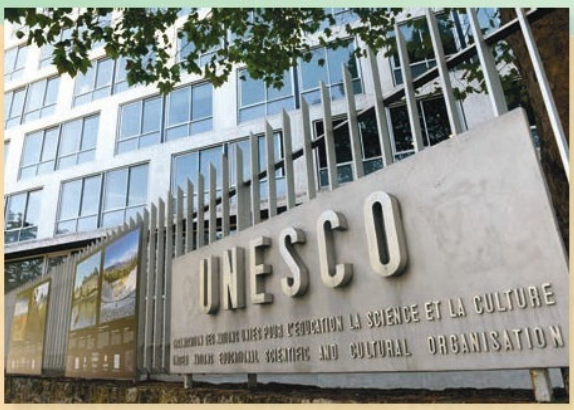

مقرّ اليونسكو، باريس، فرنسا

اليونسكو هي **منظّمة الأمم المتّحدة للتربية والعلوم والثقافة** تأسّست عام ١٩٤٥م، وتتمثّل رسالتها في إرساء السلام ونبذ الكراهية والعنف من خلال التعاون الدولي في مجالات التربية والعلوم والثقافة. وتساهم برامج اليونسكو في تحقيق أهداف التنمية المستدامة حيث تدعو كافّة دول العالم إلى توفير فرص التعليم الجيّد لجميع الأفراد والقضاء على الفقر والمساواة بين الجنسَين.

كما تبذل اليونسكو عدّة جهود من أجل الحفاظ على التراث الطبيعي والثقافي واستدامته في ١٦٧ دولة حول العالم.

انضمّت مصر إلى اليونسكو في عام ١٩٤٦م، وتشارك مصر في مختلف أنشطة اليونسكو، كما تعاونت اليونسكو مع مصر لإنقاذ آثار معبدَي أبوسمبل، وكذلك إحياء مكتبة الإسكندرية وإنشاء المتحف الوطني للحضارة المصرية في القاهرة وغيرها من الأماكن الأثرية.

التفكير الناقد

١. لمنظّمة اليونسكو مجالات اهتمام رئيسية: بناء ثقافة السلام، والقضاء على الفقر، والتنمية المستدامة، والحوار بين الثقافات. ناقِش أهمّيّة تلك المجالات في تحقيق السلام والتنمية لشعوب العالم.

يؤدى ذلك الى شعور الفرد بالامان وتقبل الاخر وعدم حدوث حروب بين الشعوب

٢. إستخدِم بنك المعرفة المصري للحصول على المعلومات وجمع الأدلّة حول جهود اليونسكو لنشر السلام بين البلدان.

وتهدف مشاريع دولية عدة منشأة تحت رعاية اليونسكو إلى تعزيز التضامن والسلام في الشرق الأوسط من خلال التعاون العلمي. وتشمل هذه المشاريع أحد مرافق البحث الأكثر طموحا في الشرق الأوسط المعروف باسم المركز الدولي لاستخدام أشعة السنكروترون في مجال العلوم التجريبية وتطبيقاتها في الشرق الاوسط (SESAME)،والمنظمة الإسرائيلية الفلسطينية للعلوم .(IPSO)

٣. إختَر أحد المواقع السياحية أو الأثرية المصرية التي تخضع لإشراف اليونسكو، ثمّ وضِّح كيف تعمل اليونسكو مع الحكومة المصرية للحفاظ عليه.

منطقة ابو مينا فى الاسكندرية ، العمل على خفض منسوب المياة الجوفية وتطوير المنطقة بالكامل

تجربة شخصية

١. وفقًا لمجالات اهتمام اليونسكو، ما المجالات التي يمكن أن تتعاون فيها مع مصر؟

الحفاظ على المناطق الاثرية والتراثية الطبيعية والثقافية

٢. كيف يمكنك دعم مهمّة اليونسكو في المجالات السابقة؟

الاشتراك فى الحملات التطوعية بالمحافظة للحفاظ على المناطق الاثرية والسياحية وتجميلها

مذكرات جاهزة
mozkratgahza.com
KTABYEG.COM

المفردات

HANY 2024

١ أُكتب وقارِن

أُكتب جملة تشرح فِيها الفرق بين كلّ من المصطلحين ممّا يلي، ثمّ قارن بين جملتك وجملة زميل لك.

١. سكّان الحضر وسكّان الريف.

سكان الحضر : هم الذين يسكنون المدن ويعملون فى الصناعة والتجارة والسياحة والخدمات الاخرى

سكان الريف :هم الذين يسكنون فى القرى ويعملون بالزراعة وتربية الحيوانات

٢. السلطة التشريعية والسلطة القضائية.

السلطة التشريعية: مهمتها سن القوانين وتتمثل فى مجلس النواب

السلطة القضائية تصدر الاحكام فى ضوء القانون ليسود العدل وتتمثل فى المحاكم المختلفة

٣. التراث الثقافي والتراث الطبيعي.

التراث الثقافى :يتمثل فى الصناعات والحرف التراثية وعادات وتقاليد الشعوب فى المأكل والملبس والاماكن السياحية والاثرية العظيمة

التراث الطبيعى : يشمل المواقع الطبيعية الجميلة ذات القيمة العالمية ولم يتدخل الانسان فى صناعتها او التأثير فيها

٢ اِقرأ وأجِب

١. يقوم الجهاز المركزى للتعبئة العامّة والإحصاء بإجراء تعداد للسكّان كلّ عشر سنوات، كما يهتمّ بمتابعة الزيادة في عدد السكّان يوميًّا، والذي تظهره الساعة السكّانية. وضِّح أثر ذلك على المجتمع.

التعرف على معدلات الزيادة السكانية لتحديد الاحتياجات للمواطنين

٢. لاحِظ الرسم البياني الموضّح في صفحة (١٧)، ثمّ اكتب أهمّ الخدمات التي يجب أن تكون متوفّرة بصورة مماثلة بين الريف والحضر.

الكهرباء - الصرف الصحى - المياة

٣. تمتلك مصر العديد من المناطق التي تصلح للعلاج والاستشفاء، ويمكن الإفادة منها في دعم السياحة العلاجية. اِقترِح أفكارًا لدعم هذه السياحة وإبراز أهمّيّتها وأثرها على الاقتصاد المصري.

١- وضع هذه الاماكن على الخريطة السياحية

٢- عمل دعاية اعلانية واعلامية

٣- نشر فيديوهات وصور

كل هذا يؤدى الى زيادة اعداد السائحين وبالتالى زيادة الدخل القومى

مذكرات جاهزة
mozkratgahza.com
KTABYEG.COM

التفكير الناقد

HANY 2024

٣ فكِّر وأجِب

١. ما الآثار التي يمكن أن تترتّب على تنوّع السكّان في مصر؟

تحقيق التكامل بين السكان وتبادل المنتجات وتحقيق التنمية فى جميع المجالات الاقتصادية

٢. اعتبرت منظّمة اليونسكو اليوم الثامن من شهر سبتمبر من كلّ عام "اليوم الدولي لمحو الأمّية" بهدف تنمية الوعي الدولي بأهمّيّة محو الأمّية. في رأيك، لماذا تولي منظّمة اليونسكو هذه القضية اهتمامًا بالغًا.

لان مشكلة الامية مشكلة عالمية ، بهدف تنمية الوعى الدولى باهمية محو الامية

٣. تحرص جمهورية مصر العربية على تمثيل المرأة والشباب تمثيلًا ملائمًا في المجالس النيابية. وضِّح أثر ذلك في دعم القضايا التي تختصّ بالشباب والمرأة.

يؤدى ذلك الى التنوع ودعم الحياة السياسية وتحقيق التوازن بين طوائف المجتمع

٤. تُعتبر الأماكن السياحية والمواقع الأثرية جزءًا مهمًّا من تراث أيّ بلد .قدِّم مقترحات للتعريف بالمعالِم الأثرية في محافظتك وكيفية الحفاظ عليها.

تنظيم رحلات مدرسية - عمل حملات تطوعية - حملة اعلانية - بوسترات - صور وفيديوهات

٥. ما النتائج المترتّبة على هجرة سكّان الريف إلى الحضر؟

زيادة الضغط على الخدمات فى المدن وظهور العشوائيات وقيام الدولة بمشروع تطوير العشوائيات

٦. فسِّر اهتمام الدولة بالمحافظة على التراث الثقافي.

لانه جزء من الهوية الوطنية المصرية

٧. دلِّل على اهتمام المصريين القدماء بالتعليم.

اخترعوا الكتابة الهيروغليفية ، استخدموا ورق البردى للكتابة عليه ، اهتموا بانشاء المدارس زكانت جامعة "أون" او جامعة فى التاريخ

٤ ما الذي يميّز المجتمع المصري؟ وما أهمّ ملامح تراثه الثقافي؟

يعبر التراث المصرى عن الهوية والشخصية المصرية حيث ان مصر صاحبة اقدم حضارة فى العالم منذ اكثر من ٧٠٠٠ سنة ولها قيمتها العالمية بين الامم ويحضر إليها السياح من جميع انحاء العالم لمشاهدته

٥ يُعتبر التنوّع السكّاني عامل قوّة وتقدّم في الكثير من الدول. مستعينًا بشبكة الإنترنت أو أحد مصادر التعلّم الأخرى، قدِّم ثلاثة أمثلة تدعم العبارة السابقة.

مذكرات جاهزة
mozkratgahza.com
KTABYEG.COM

لنتعلَّمْ من خلال التطبيق

الدرس الأوّل تطوّر وسائل النقل وتأثيرها فى المجتمع

لنتعمَّقْ في الفهم

HANY 2024

١ اِقرأ وأجِب

تطوّر صناعة السفن في مصر القديمة

عندما استقرّ المصريون القدماء بجانب ضفاف نهر النيل وعرفوا حِرفة الزراعة، استخدموا القوارب كوسيلة نقل نهري لنقل الأفراد والبضائع، وكانت في البداية عبارة عن مجموعة من جذوع الأشجار يتمّ ربطها بالأعشاب المتينة، مثل البردى، وكانوا يستخدمون أقدامهم أو أيديهم لتحريك القوارب، ثمّ صنعوا بها مقاعد واستخدموا قطعًا من الخشب للتجديف، وانتقل استخدامها من القنوات والأنهار إلى البحار حيث استُخدمت في التجارة بين مصر والدول الأخرى. ومن أشهر المراكب في مصر القديمة مركب خوفو، والذي عُثر عليه في عام ١٩٥٤م، في الجهة الجنوبية لهرم خوفو، وهو أقدم أثر مصنوع من الخشب في التاريخ الإنساني، وتمّ نقله إلى المتحف المصري الكبير باستخدام تكنولوجيا متقدّمة للحفاظ على قيمته الأثرية.

١. اِستعِن بشبكة المعلومات الدولية، واكتب مقالًا عن تطوّر السفن عند المصريين القدماء.

٢. شاهِد مقطع فيديو عن عملية نقل مركب خوفو إلى المتحف المصري الكبير، ثمّ أجِب.

١. ما الفترة التي استغرقتها عملية نقل مركب خوفو؟ استغرقت ٤٨ ساعة

٢. ما التكنولوجيا التي استُخدمت في عملية نقل المركب دون تفكيكه؟

باستخدام عربة ذكية ذات التحكم عن بعد والتى تم استقدامها من بلجيكا لنقل المركب قطعة واحدة بكامل هيئتها دون تفكيك

٣. صِف شعورك وأنت تشاهد لحظة الاحتفال بنقل المركب.

الشعور بالفخر والاعتزاز بالحضارة المصرية القديمة

مهارات حياتية

التكامل بين المواد: الرياضيات وتكنولوجيا المعلومات والاتصالات

٢ لاحِظ وأجِب

١.

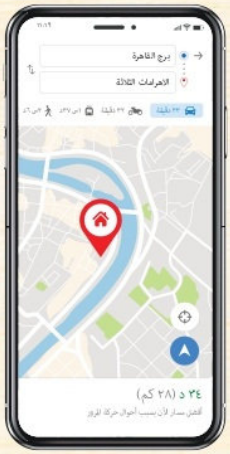

توجد العديد من التطبيقات التي تُرشدك عند الانتقال من منطقة إلى أخرى، مثل تطبيق خرائط جوجل. اِستخدِم البرنامج ولاحِظ الصورة التي تقدّم لك معلومات للانتقال من برج القاهرة إلى أهرامات الجيزة، ثمّ أكمِل الجدول التالي.

نوع الوسيلة المستخدَمة	الوقت المستغرَق لنقطة الوصول	مميّزات الوسيلة المُستخدمة	عيوب الوسيل المُستخدمة
سيّارة	٣٥ دقيقة	سهولة الانتقال	البنزين يلوث البيئة
السير على الأقدام	ساعتان	ممارسة الرياضة	المدة طويلة
درّاجة بخارية	٢٠ دقيقة	سرعة الوصول	التعرض لخطر الحوادث
أتوبيس نقل عام	ساعة و ٢٠دقيقة	نقل عدد اكبر	المدة طويلة جدا

٢. أيّ من وسائل النقل الموجودة في الجدول السابق تفضّل استخدامها؟ ولماذا؟

مذكرات جاهزة
mozkratgahza.com
KTABYEG.COM

HANY 2024

٣ اِقرأ وأجِب

تُعدّ الدرّاجة وسيلة مواصلات غير مكلفة وصديقة للبيئة، كما أنّ استخدامها يخفّف من ازدحام المرور خاصّة في القاهرة. وتطرح الدولة مبادرة "درّاجة لكلّ مواطن" كمبادرة رياضية لتغيير ثقافة الانتقال اليومي للمواطنين بدلًا من اعتمادهم على السيّارات التي تضرّ البيئة والإنسان بسبب الانبعاثات الضارة الصادرة من عوادم السيّارات، إضافة إلى ترسيخ ثقافة ممارسة الرياضة حيث توفّر الحكومة الدرّاجات بأسعار مناسبة.

١. هل تُستخدم الدرّاجة في التنقّل؟ في رأيك، ما مميّزات وعيوب التنقّل بالدرّاجة؟

للاسف لا استخدمها مميزاتها ممارسة الرياضة والسرعة فى التنقل عيوبها الاسعار مرتفعة جدا

٢. ما رأيك في المبادرات التي تشجّع على استخدام الدرّاجة؟ وما مقترحاتك لنجاحها؟

جميلة وتساعد على حماية البيئة من التلوث اقترح تخفيض الاسعار لتكون فى متناول الجميع

الدراسات الاجتماعية في حياتي اليوميّة

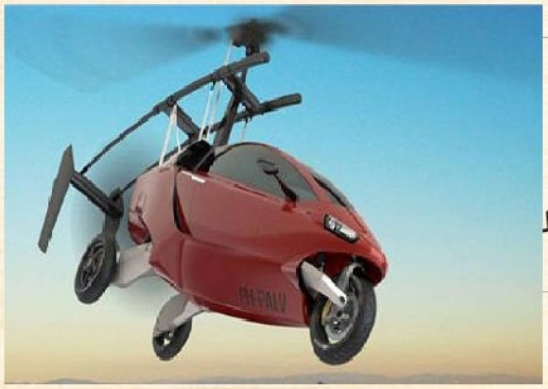

٤ قارِن وحدِّد

تناقَش مع جدّك حول وسائل النقل التي استخدمها عندما كان في مثل عمرك، ثمّ أعِد هذه المناقشة مع والدك، ثمّ أجِب عن الأسئلة التالية:

١. حدِّد الفرق بين وسائل النقل التي كانت متاحة لكلّ من جدّك ووالدك.

ايام جدى : كانت وسائل بدائية وبطيئة جدا
ايام والدى : بدات فى التطور واصبحت اسرع من الاول

٢. ما الأشياء التى أعجبتك قديمًا وتغيّرت حديثًا؟

استخدام الدواب التى كانت وسيلة النقل الاساسية

٣. أيّ نوع من وسائل النقل تتوقع تطوّره لاحقًا؟

النقل البرى : حيث يتم الاعتماد حاليا على الكهرباء والطاقة الشمسية

٤. لم يكن الناس قديمًا يستطيعون التجارة في العديد من السلع مثل الفاكهة والخضروات والأزهار ومنتَجات اللحوم والألبان لأسباب متعلّقة بالنقل. وضِّح كيف ساعدت وسائل النقل الآن على انتشار التجارة في مثل هذه السلع.

ساعدت على انتقال المنتجات بشكل اسرع والحفاظ عليها من التلف

مشروعي الصغير

٥ فكِّر وارسم

تخيَّل وسيلة نقل حديثة، ثمّ ارسمها واكتب ملاحظاتك

تقييم ذاتي

اِرجِع إلى الأهداف المذكورة في بداية الدرس، وضَع علامة ✓ في المربّع المناسِب لمدى تحقيقك للهدف.

مذكرات جاهزة
mozkratgahza.com
KTABYEG.COM

لنتعلَّمْ من خلال التطبيق

الدرس الثاني أنواع وسائل النقل في حياتي

لنعمَلْ على خريطة

HANY 2024

١ لاحِظ وأجِب

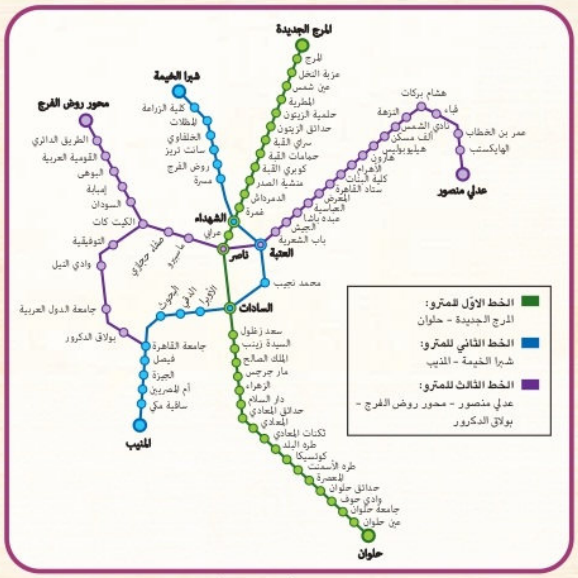

يُعتبر الخط الأوّل لمترو أنفاق القاهرة هو أوّل خط مترو أنفاق في إفريقيا والشرق الأوسط، لتكون لمصر الريادة في استخدام هذه الوسيلة المتطوّرة من وسائل النقل الجماعي التي تحقّق الأمان والراحة والسرعة، علاوة على قدرتها الفائقة في نقل أعداد كبيرة من الركّاب حيث تبلغ الطاقة الاستيعابية للخط الثاني نحو مليون راكب يوميًّا.

خريطة خطوط مترو الأنفاق في القاهرة الكبرى

١. مستعينًا بخريطة خطوط مترو الأنفاق، حدِّد مسار الخط الأوّل لمترو أنفاق القاهرة.

يمتد من حلوان الى المرج الجديدة

٢. حدِّد مسار الخط الثاني لمترو أنفاق القاهرة، وقارِن بين المسارَين من حيث عدد المحطّات.

من المنيب الى شبرا الخيمة

الاول = ٣٥ محطة - الثاني= ٢٠ محطة

٣. حدِّد ثلاث محطّات سُمِّيت بأسماء زعماء مصريّين.

جمال عبد الناصر - سعد زغلول - انور السادات - احمد عرابى

مهارات حياتية

٢ إستنتِج واكتب

تختلف وسائل النقل البرّي بعضها عن بعض. ما الفرق بين السيّارة ومترو الأنفاق من حيث معدّل الأمان، والتأثّر بالزِّحام وحركة المرور، والتكلفة؟

السيارة : تحتاج الى طرق سريعة ومعدل الامان منخفض والزحام كبير والتكلفة كبيرة

المترو : لا يتاثر بالزحام او حركة المرور والتكلفه بسيطة ومعدل امان عالى جدا

٣ فكِّر وأجِب

أنشأت الدولة المصرية العديد من الطرق الرئيسية والفرعية، بالإضافة إلى الكباري الجديدة. كما أنشأت العديد من الموانى البحرية والجوّية.

في ضوء هذه العبارة، أجِب عمّا يلي:

١. حدِّد أهمّ مشروعات النقل والمواصلات التي تمّت في محافظتك.

القاهرة / تطوير شارع الاربعين وتوسيعة وربطة بالمحاور الرئيسية

٢. كيف أفادت الطرق والكباري الجديدة سكّان محافظتك؟

ساعدت على الوصول السريع الى المدارس والمصالح الحكومية والجامعات ونقل السلع والمنتجات فى اسرع وقت

مذكرات جاهزة
mozkratgahza.com
KTABYEG.COM

٣. في رأيك، كيف يمكن أن تفيد مشروعات إنشاء وتطوير شبكات الطرق والكباري حركة التنمية؟ **خفض معدلات التلوث والحفاظ على البيئة وتقليل زمن الرحلة وسرعة نقل المنتجات والسلع وتنشيط حركة التجارة الداخلية والخارجية**

٤ **لاحِظ وأجِب**

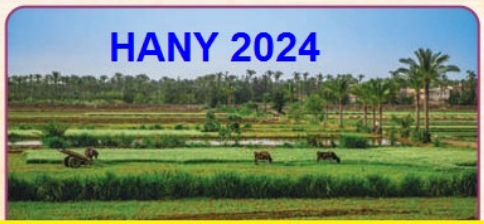

١. ما التأثير الذي يمكن أن تُحدثه وسائل النقل في البيئة الموضّحة في الصورة؟ وما إيجابيات وسلبيات استخدامها؟

تؤثر عوادم السيارات على البيئة وتؤدى الى تلوث الهواء ، الايجابيات سرعة نقل الخضروات والفاكهه والحفاظ عليها من التلف ، السلبيات تلوث البيئة بالعوادم

٢. اِقترِح بعض الحلول للحدّ من الآثار السلبية لوسائل النقل على البيئة.

تركيب فلاتر لتنقية العوادم ، استخدام سيارات تعمل بالطاقة النظيفة مثل الغاز الطبيعى والكهرباء

٣. ما التطوّرات المستقبلية التي تتوّقع حدوثها لبعض وسائل النقل؟

اليابان قامت بتجربة السيارات الطائرة ، استخدام السيارات التى تعمل بالطاقة الكهربائية على مستوى العالم

الدراسات الاجتماعية في حياتي اليوميّة

٥ **فكِّر وأجِب بحسب تجربتك**

١. ما وسيلة النقل التي تستخدمها بانتظام؟ وكيف يمكنك تطويرها؟

الميكروباص ، احلال وتجديد جميع انواع السيارات للعمل بالغاز الطبيعى

٢. ما وسيلة النقل التي لم تستخدمها من قبل وترغب في تجربتها؟ وإلى أين تودّ أن تذهب بها؟

الطائرة ، رحلة حول العالم

مشروعي الصغير

التكامل بين المواد | التربية الفنّية والإعلام التربوي

٦ **ناقِش وصمِّم**

تُستخدم وسائل النقل كوسيلة إعلانية، فلا يقتصر دورها على نقل الركّاب فحسب، حيث يحرص المعلِنون على نشر إعلاناتهم على وسائل النقل. كما تحرص المصانع الكبرى التي تنتج وسائل النقل على اختيار ألوان وتصميمات جذّابة.

١. في رأيك، ما مميّزات نشر الإعلانات على وسائل النقل؟ ناقِش أفكارك مع زملائك في الفصل، مستعينًا بشبكة المعلومات الدولية (الإنترنت).

يؤدى الى توسيع نشر الاعلانات لعدد اكبر من الجمهور وبالتالى تنشيط حركة البيع

٢.

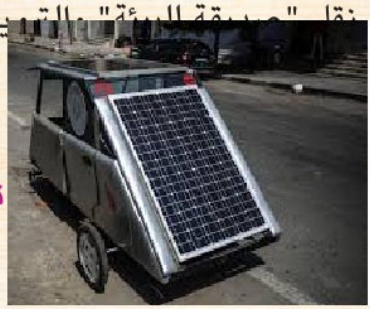

صمِّم مُلصَقًا دعائيًّا للتعريف بوسيلة نقل "صديقة للبيئة" والترويج لها، واعرضه على معلّمك.

سيارة تعمل بالطاقة الشمسية

تقييم ذاتي

اِرجِع إلى الأهداف المذكورة في بداية الدرس، وقيِّم تحقيقك للهدف.

مذكرات جاهزة
mozkratgahza.com
KTABYEG.COM

لنتعلَّمْ من خلال التطبيق

الدرس الثالث قواعد وأخلاقيات استخدام وسائل النقل

HANY 2024

لنتعمَّقْ في الفهم

١ اِقرأ ولخِّص

اِقرأ الدرس مرّة أخرى، ولخِّص القواعد والسلوكيات لكلّ من:

السائقين: الالتزام بقواعد القيادة - الالتزام بآداب استخدام وسائل النقل

الركّاب: عدم اخراج الجسم من النوافذ - عدم جلوس الاطفال فى المقاعد الامامية - ترك المقاعد المخصصة لكبار السن - عدم الكتابة على وسائل المواصلات والنقل

المشاة: الالتزام باشارات المرور عند عبور الطريق - الالتزام بالسير فى المناطق المخصصة - الالتزام بالعبور من المناطق المحددة للعبور

٢ لاحِظ واحسب

١. لاحِظ علامات المرور الضوئية التي أمامك، ثمّ اكتب ما تُعبّر عنه كلّ منها.

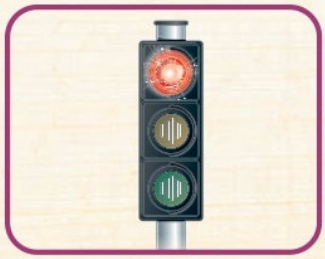

توقف

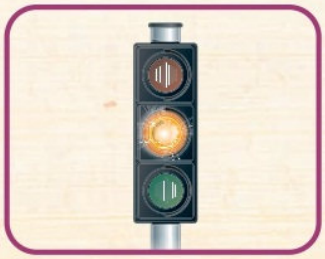

استعد

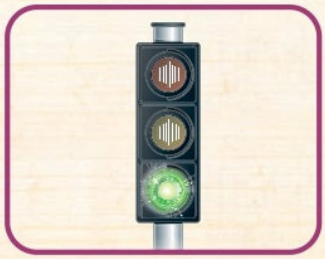

تحرك

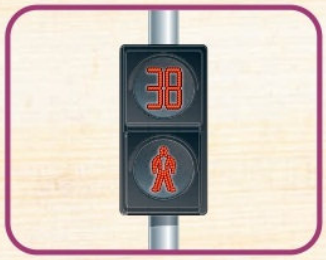

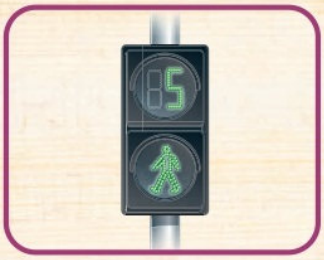

لا تعبر إلا بعد العد امامك ٥ ثوان للعبور

٢. أُكتب فقرة توضّح من خلالها أهمّيّة الالتزام بالعلامات المرورية.

الالتزام بالعلامات المرورية يجنبك الحوادث ويحافظ على سلامتك ويقلل من عدد الوفيات كل عام بسبب حوادث الطرق ويساعد على انتظام حركة السير للمركبات والافراد

مذكرات جاهزة
mozkratgahza.com
KTABYEG.COM

HANY 2024

٣ اِقرأ وتخيَّل

هناك العديد من السلوكيات التي يجب علينا الالتزام بها عند استخدام وسائل النقل منها: "لا طعام"، "لا مشروبات"، "لا تدافُع"، "لا لاعتراض الطريق"، "لا موسيقى صاخبة تزعج الآخرين".

١. أُكتب ثلاثة سلوكيات إيجابية يجب أن تلتزم بها عند استخدام وسائل النقل.

عدم ازعاج الاخرين بصوت عالى - عدم تناول الماكولات او المشروبات - عدم التدخين

٢. تخيَّل أنّك تعرّضت لأحد المواقف التالية أثناء استخدامك لإحدى وسائل النقل؛ فماذا تفعل؟

١. وجدتَ شخصًا يزاحم الآخرين ويدفعهم.

التنبيه عليه بان ما يفعله سلوك خاطئ

٢. رأيتَ شخصًا من ذوي الهِمَم يحاول ركوب القطار.

اساعده واخذ بيده للوصول الى القطار

٣. رأيتَ أطفالًا يكتبون على مقاعد عربة المترو.

اقوم بتسليمهم الى الامن

٤. أحسستَ بالرغبة في العطس أثناء ركوبك للقطار.

استخدام المنديل

٥. رأيتَ شخصًا يرمي الفضلات من نافذة وسيلة النقل.

انصحة بعدم فعل ذلك مره اخرى

٤ فكِّر وأجِب

هذه مواقف قد تَحدث لنا عند استخدام وسائل النقل. أُكتب التصرّف الصحيح في هذه المواقف.

١. في أثناء هطول الأمطار أو بعدها مباشرة.

عدم القيادة بسرعة على الطرق

٢. في أثناء الضباب الكثيف.

الانتظار حتى انتهاء الضباب

٣. عندما يكون في السيّارة أطفال.

ترك جزء من الشباك مفتوح لعدم حدوث اختناق

مذكرات جاهزة
mozkratgahza.com
KTABYEG.COM

الدرس الثالث قواعد وأخلاقيات استخدام وسائل النقل

HANY 2024

٥ لاحِظ وصِل

لاحِظ العلامات المرورية التالية، ثمّ صِل بين كلّ علامة مرورية ومدلولها الذي تعبّر عنه.

العلامة المرورية	مدلولها الذي تعبّر عنه
	يوجد محطّة للوقود في هذه المنطقة.
	يوجد موقف للسيّارات في هذه المنطقة.
	يوجد مطعم في هذه المنطقة لمن يرغب في تناول وجبة غذائية.
	يوجد مركز إسعاف في هذه المنطقة.
	اِحذر منطقة عمل، يجب تهدئة السرعة.
	ممنوع الانتظار حيث إنّ الانتظار غير مسموح به في هذا المكان.
	ممنوع استعمال آلة التنبيه.
	ممنوع الوقوف نهائيًّا لجميع المركبات.
	هذا الجزء من الطريق مخصَّص للأفراد ذوي الاحتياجات الخاصّة فقط.

مذكرات جاهزة
mozkratgahza.com
KTABYEG.COM

الدراسات الاجتماعية في حياتي اليوميّة

٦ فكِّر وأجِب بحسب تجربتك

HANY 2024

"التزام السائقين والمشاة بقواعد وعلامات المرور يقلل من حوادث الطرق، ويحافظ على حياة الناس". على ضوء تلك العبارة، اكتب (ص) أمام السلوك الصحيح و(خ) أمام السلوك الخطأ.

١. النظر جيّدًا إلى إشارة المرور قبل العبور. ص
٢. التحرّك بالسيّارة أمام سيّارة الإسعاف. خ
٣. تهدئة السائق للسرعة عند المرور في منطقة زراعية. ص
٤. تناول الطعام أثناء قيادة السيّارة. خ
٥. استخدام الهاتف المحمول أثناء القيادة. خ
٦. إخراج الأطفال أيديهم من نوافذ السيّارات. خ
٧. قذف بعض الأطفال الحجارة على أحد القطارات. خ
٨. تجاوز السرعة المحدَّدة للقيادة على الطرق والكباري. خ
٩. رفض سائق الأتوبيس التوقّف قبل المحطّة لإنزال أحد الركّاب. ص
١٠. إيقاف شخص لسيّارته أمام أحد المحلّات لشراء بعض الأشياء. خ

مشروعي الصغير

التكامل بين المواد: الفنون والمكتبات

٧ تعاوَن ونفِّذ

تعاوَن مع زملائك لتنفيذ أحد المشروعين

١. المدينة المرورية

تعاوَن مع زملائك لتصميم مدينة مرورية موضِّحًا فيها أماكن عبور المشاة وبعض علامات المرور الضوئية والأرضية والتحذيرية. اُكتب الأدوات التي سوف تستخدمها في تنفيذ المدينة المرورية، وخطوات التنفيذ.

الأدوات المستخدَمة: موكيت اسود - ورق ابيض - لمبات الوان احمر واصفر واخضر - كراتين

خطوات التنفيذ: يتم وضع الموكيت على الارض - يتم قص اسهم بالورق الابيض - يتم وضع كراتين على الجانبين كرصيف - يتم تعليق اشارات المرور

٢. كُتيّب علامات المرور

تعاوَن مع زملائك في تصميم كُتيّب يوضّح أقسام علامات المرور الستة ومدلول كلّ علامة مرورية، مع توضيح أهمّيّة الالتزام بقواعد وعلامات المرور، مراعيًا أن يتضمّن الكُتيّب: صفحة غلاف وعنوانًا ومقدّمة وفهرسًا وأقسامًا للكتاب. اُكتب فيما يلي وصفًا لكلّ عنصر من عناصر الكتاب.

صفحة الغلاف سوف تتضمّن:

اجب بنفسك

عنوان الكتاب سيكون:

سيتكوّن الكتاب من عدّة أقسام هي:

تقييم ذاتي

اِرجِع إلى الأهداف المذكورة في بداية الدرس، وضَع علامة ✓ في المربّع المناسِب لمدى تحقيقك للهدف.

مذكرات جاهزة
mozkratgahza.com
KTABYEG.COM

لنتعلَّمْ من خلال التطبيق

الدرس الرابع تطوّر وسائل الاتصال وتأثيرها فى المجتمع

لنتعمَّقْ في الفهم

HANY 2024

١ اِقرأ وأجِب

تأثير التطوّر العلمي على المجتمع

أصبح العصر الحالي أكثر تطوّرًا وأكثر رفاهية بفضل العِلم والتقدّم السريع في وسائل الاتصال؛ وقد ظهر ذلك فى جوانب متعدّدة من حياة الناس اليومية، كالتعليم من بُعد من خلال المنصات المتخصّصة، والحصول على العديد من الخدمات الحكومية، والتسوّق الإلكتروني. كما ساهم التقدّم العلمي أيضًا في تيسير حياة ذوي الهِمم، حيث ابتُكرت تطبيقات عديدة على الهاتف المحمول وأجهزة الكمبيوتر لمساعدة الصُّمّ والمكفوفين على استخدام التكنولوجيا الحديثة. كما أصبح في إمكان ذوي الهِمم العمل من المنزل. على سبيل المثال، يتولّى الأشخاص الذين يواجهون صعوبة في مغادرة منازلهم بسبب إعاقات جسدية، إدارة مطعم في اليابان، وأهمّ ما يميّز هذا المطعم أنّ من يُقدّم الطلبات للزبائن روبوتات يتحكّم فيها أصحاب الهِمم عن بُعد عبر الإنترنت.

١. حدِّد كيف أثّرت وسائل الاتصال الحديثة في حياتك اليومية.

سهولة الاتصال بالاخرين - التعلم عن طريق المنصات التعليمية - التسجيل لتلقى اللقاح الكترونيا

٢. اِشرح كيف ساعد التطوّر العلمي والتكنولوجي أصحاب الهِمم.

ابتكار تطبيقات لمواجهة احتياجاتهم على الهاتف المحمول والكمبيوتر لمساعدة الصم والمكفوفين - كذلك القدرة على العمل من المنزل لاصحاب الاعاقة الجسدية

٣. اِبحث عن مجالات أخرى لم ترد في الفقرة ساعد تطوّر وسائل الاتصال على تنميتها.

الحصول على الخدمات الالكترونية من المصالح الحكومية بسهوله - حجز تذاكر القطارات والطائرات والفنادق والاماكن السياحية

المواد

٢ فكِّر واكتب بحسب تجربتك

١. الكثير منّا يستخدم العديد من وسائل التواصل على شبكة الإنترنت. ما وسائل التواصل التي تفضّلها؟ ولماذا؟

واتساب ، سهولة التواصل من خلال المحادثات والاتصال فيديو كوول او محادثه صوتية

٢. فكّر أحد زملائك في استخدام رموز الكتابة الهيروغليفية كشفرة للتواصل مع أصدقائه، ما رأيك في الفكرة؟ وهل يمكنك استخدامها؟

فكرة جميلة ، يمكن استخدامها لاحياء اللغة المصرية القديمة

٣. تخيَّل أنّك تعيش في العصور القديمة. حدِّد أيّ نوع من وسائل الاتصال سوف تستخدم ولماذا.

استخدام الحمام الزاجل - هوايه جميلة - سريعة فى ارسال الرسائل

٤. من اضرار استخدام شبكة الإنترنت ان يحاول بعض الأشخاص الاستيلاء على حسابات غيرهم. اِستعِن بأحد مصادر التعلّم لتعرف كيفية إنشاء كلمة مرور آمنة لحساباتك على مواقع التواصل الاجتماعى، وخطوات حماية حساباتك الشخصية من الاختراق أو السرقة.

ضرورة عدم تضمين الرقم السرى لتاريخ الميلاد او رقم التليفون او ارقام حسابات بالبنوك او اى ارقام لها صله بحياتى الشخصية

٣ ناقِش وقارِن

١. تناقَش مع جدّتك حول وسائل الاتصال التي استخدمتها عندما كانت في مثل عمرك. ثمّ أعِد هذه المناقشة مع والدتك. وحدِّد الفرق بين وسائل الاتصال التي كانت متاحة لكلّ منهما.

اجب بنفسك

٢. أُكتب (ص) أمام السلوك الصحيح و(خ) أمام السلوك الخطأ مع التبرير.

مذكرات جاهزة
mozkratgahza.com
KTABYEG.COM

١. تستخدم نيفين وسائل التواصل الاجتماعي للتحدّث مع أبناء عمّها في الولايات المتّحدة الأمريكية. ص : بسبب بعد المسافة

٢. يستخدم أشرف وسائل التواصل الاجتماعي لنشر تفاصيل حياته الشخصية وما يفعله كلّ يوم. خ - لانه يعرض حياته للخطر

٣. تستخدم نهى الهاتف المحمول في الألعاب الإلكترونية لفترات طويلة.
خ - لانها تضيع الوقت فى اشياء غير مفيده

٤. يحرص أسامة على التأكّد من صحّة المعلومات التي يقرأها على الفيس بوك قبل نشرها.
ص - لعدم نشرمعلومات كاذبه او مغلوطة

٥. تشارك منى صورها الشخصية مع أشخاص لا تعرفهم على وسائل التواصل الاجتماعي.
خ - لانه يمكن استخدامها فى اغراض تضرها

لنبحَث عن المعرفة

٤ اِقرأ وحلِّل

يوجد العديد من المعلومات غير الصحيحة على شبكة الإنترنت، لذا من الضروري الحصول على المعلومات فقط من مصادر موثوقة، وتجنّب استخدام أو مشاركة أيّ معلومة من مصدر غير موثوق. من أمثلة المصادر الموثوقة: الكتب والمجلّات المتخصّصة التي تنشرها الجامعات والهيئات العلمية، والمكتبات الحكومية. من أمثلة المصادر غير الموثوقة: المصادر المجهولة التي لا يُعرف كاتبها على وجه التحديد، المنتديات والمدوّنات الشخصية. بناءً على ما ورد أعلاه، حدِّد أيّ المعلومات التالية حقيقية وأيّها زائفة.

HANY 2024

المعلومة	حقيقية	زائفة
إنسان ضلّ طريقه في الصحراء يأكل كيلوجرامًا من الرمل ليبقى على قيد الحياة.		■
اللبن مفيد لبناء الجسم لاحتوائه على الكالسيوم.	■	
إذا وقفت على القمر، فسترى الناس الذين يعيشون على سطح المرّيخ.		■
عندما يتعرّض الحديد للحرارة العالية، فإنّه ينصهر.	■	
الأرض كروية لأنّ القمر لا يدور حولها.		■

التكامل بين المواد: التربية الفنّية تكنولوجيا المعلومات والاتصالات

٥ تخيَّل وابتِكر

"إنّ الوسائل التكنولوجية في تطوّر مستمرّ": في ضوء هذه العبارة، تخيَّل طريقة مبتكرة تتواصل بها مع زملائك وعائلتك في المستقبل عام ٢٠٥٠، ثمّ ارسم صورة لها واشرح خطوات تنفيذها، والأدوات التي تحتاج إليها، ومميّزاتها، وشارِكها مع زملائك.

اتوقع تطور وسائل التواصل من خلال رقائق تلصق على الايدى وترتبط بالاقمار الصناعية وهى تحتاج الى اجهزة متطورة يمكن صناعتها عن طريق التكنولوجيا الحديثة

تقييم ذاتي

اِرجِع إلى الأهداف المذكورة في بداية الدرس، وضَع علامة ✓ في المربّع المناسِب لمدى تحقيقك للهدف.

مذكرات جاهزة
mozkratgahza.com
KTABYEG.COM

شخصيات مصريّة مؤثِّرة

الملك خوفو

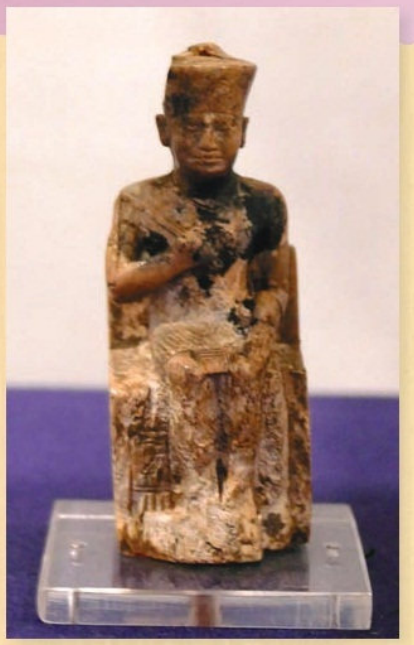

تمثال الملك خوفو، من المتحف المصري، القاهرة

هو أحد ملوك الأسرة الرابعة. تولّى عرش مصر بعد الملك سنفرو، وهو صاحب الهرم الأكبر (هرم خوفو) الموجود في محافظة الجيزة الذي بُني ليكون مقبرة له، واستغرق بناؤه حوالى ٢٠ عامًا. ويُعدّ بناء الهرم أكبر نقلة حضارية في تاريخ مصر وشاهدًا على عظمة المصريين القدماء لما يمتاز به من إتقان في هندسته ودقّة في تخطيطه، وقد عُثر عند منطقة الأهرامات على خمسة مراكب للملك خوفو، حيث نُقل المركب الأوّل إلى المتحف المصري الكبير، كما نشطت التجارة في عهد الملك خوفو حيث أرسل بعثات إلى مناجم سيناء بهدف الحصول على الفيروز والنحاس، وقد ترك خوفو اسمه منقوشًا في هذه المناجم.

HANY 2024

التفكير الناقد

١. في رأيك، ما أهمّ ما يميّز عصر الملك خوفو؟ ولماذا؟

بناء الهرم الاكبر - لانه يمتاز بالبراعة فى الاتقان و التصميم والهندسة والتخطيط

٢. في رأيك، ما أهمّيّة نقل مركب خوفو إلى المتحف المصري الكبير؟

الحفاظ عليه وحمايته - زيادة اعداد السياح

تجربة شخصية

١. هل زرت منطقة الأهرامات؟ صِف تجربتك.

نعم - شعور لا يوصف من عظمة المشهد

٢. إذا لم يسبق لك زيارة الأهرامات، فشاهِد فيلمًا عنها ولخص اهمّ ما شاهدته.

رايت السياح يزورون الاهرامات ويدخلون الى الهرم الاكبر ويركبون الجمال والحنطور ويشترون الهدايا ويستمتعون باوقاتهم فى المطاعم والبازارات واماكن الانتظار

مذكرات جاهزة
mozkratgahza.com
KTABYEG.COM

شخصيات مصريّة مؤثِّرة

الملكة حتشبسوت

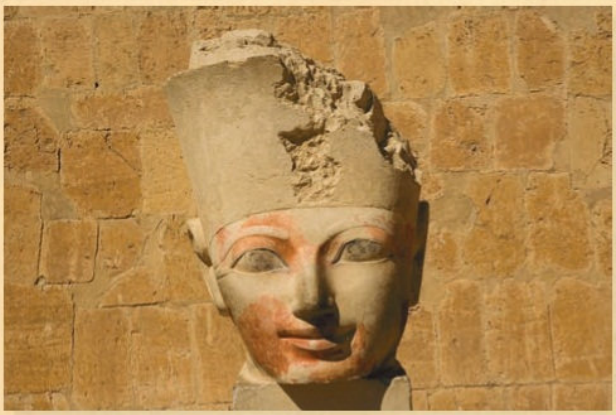

الملكة حتشبسوت، من معبد حتشبسوت، الأقصر

من أشهر ملكات مصر في عصر الدولة الحديثة. لُقِّبت بالزوجة الملكية العظيمة وسيّدة كلّ الأراضي، وحكمت مصر مدّة تزيد عن عشرين عامًا. وقد تميّز عهدها بالاستقرار والازدهار الاقتصادي، فأعادت فتح المحاجر والمناجم التي أُهملت لفترة طويلة وبخاصّة في شبه جزيرة سيناء، وأرسلت الرحلات البحرية للتجارة مع الدول المجاورة، مثل البعثة التجارية إلى بلاد بونت (الصومال حاليًّا) على متن سفن كبيرة محمّلة بالهدايا والبضائع المصرية مثل البردى والكتّان، واستقبل ملك بلاد بونت البعثة استقبالًا جيّدًا، ثمّ عادت محمّلة بكمّيات كبيرة من الحيوانات المفترسة والأخشاب والبخور والأبنوس والعاج والجلود والأحجار الكريمة. وقد اهتمّت الملكة حتشبسوت بإصلاح أوضاع البلاد الداخلية وتنظيم مجاري المياه والزراعة، ومن أهمّ إسهاماتها في مجال العمارة إنشاء معبد حتشبسوت الذي اشتهر بمعبد الدير البحري في الأقصر.

HANY 2024

التفكير الناقد

١. ما رأيك في الألقاب التي لُقِّبت بها حتشبسوت؟ وعلامَ يدلّ ذلك؟

ألقاب جميلة تستحقها ملكة مصر - يدل على عظمة الشخصية وقوتها وسيطرتها

٢. اِستنتِج دور السفن في تنشيط التجارة بين مصر وجيرانها.

بعثات الى بلاد بونت (الصومال حاليا) للتبادل التجارى واحضار الاخشاب والبخور والابنوس والعاج والاحجار الكريمة

تجربة شخصية

١. تخيَّل أنّك تعيش في فترة حكم حتشبسوت، ما الأعمال التي كنت تحبّ أن تشارك فيها؟ ولماذا؟

العمل بمجال العمارة - لانشاء المعابد

٢. لو كنت مستشارًا للملكة حتشبسوت، فما النصيحة التي ستقدّمها لها؟

انصحها بالاهتمام بأمن البلاد وتامين الحدود

مذكرات جاهزة
mozkratgahza.com
KTABYEG.COM

مراجعة المحور الرابع

المفردات

١ أُكتب وقارِن

أُكتب جملة تشرح فيها الرابط بين كلّ من المصطلحين ممّا يلي، ثمّ قارِن بين جملتك وجمل زميل لك.

١. النقل والتقدّم الاقتصادي.

تساعد طرق النقل على زيادة التبادل التجارى بين الدول وزيادة الدخل القومى

٢. شبكات التواصل الاجتماعي والعلاقات الأُسرية.

تساعد وسائل التواصل الاجتماعى على الترابط الاسرى بين افراد الاسرة الموجودين فى دول مختلفة

٣. وسائل النقل والبيئة.

تؤدى وسائل النقل الى تلوث البيئة بسبب الازدحام والتلوث

٤. قواعد المرور وحوادث الطرق.

الالتزام بقواعد المرور يساعد على منع حوادث الطرق وتقليل الوفيات

أسئلة المراجعة

HANY 2024

٢ اِقرأ وأجِب

١. أُذكر بعض الآثار التي يمكن أن تسبّبها وسائل النقل غير المستدام على البيئة.

التلوث وخاصة تلوث الهواء بسبب عوادم السيارات واستخدام مصادر طاقة مثل غير متجددة

٢. حدِّد الفرق بين علامات المرور الأرضية والتحذيرية.

علامات المرور الارضية : خطوط مرسومة على الارض توضح مسار حركة السيارة
علامات مرور تحذيرية : تحذر من مخاطر (منطقة عمل - منطقة زراعية - وجود منحدر)

٣. اكتب ثلاثة من آداب استخدام وسائل النقل.

عدم استخدام المقاعد المخصصة لكبار السن - عدم جلوس الاطفال فى المقاعد الامامية - عدم خروج الاجسام من النوافذ - عدم الكتابة على وسائل النقل - عدم إلقاء الحجارة على القطارات اثناء السير - افساح الطريق لسيارات الاسعاف

٤. اِشرح دورك كمواطن مسئول عند استخدام الإنترنت.

١- عدم الدخول على المواقع المحظورة
٢- عدم الثقة فى الروابط المرسله عبر الرسائل
٣- عدم نشر صور او معلومات شخصية
٤- عدم اهدار الوقت امام الالعاب
٥- التاكد من صحة المعلومات قبل نشرها
٦- عدم نشر حسابات بنكية او شخصية على وسائل التواصل

KTABYEG.COM

التفكير الناقد

٣ فكِّر وأجِب

١. كيف غيّر العِلم في وسائل النقل والاتصال؟

ظهرت اكتشافات حديثة سهلت عملية السفر والتنقل

٢. لشبكة الإنترنت فوائد، لكنّ استخدامها بالطريقة الخطأ يحمل بعض الأضرار. أُكتب بعض هذه الأضرار وتأثيرها على الفرد والمجتمع.

١- اهدار الوقت والتاثير على الدراسة ٢- اهمال ممارسة الهوايات والرياضة
٣- التباعد بين افراد الاسرة ٤- نشر معلومات غير صحيحة ومجهولة المصدر

٣. تبذل المؤسّسات الحكومية المصرية جهودًا كبيرة من أجل التحوّل الرقمي، حدِّد بعض هذه الجهود.

١- استخراج شهادة الميلاد والرقم القومى وجواز السفر من خلال موقع بوابة مصر الرقمية
٢- مكافحة الجرائم الالكترونية من خلال وزارة الداخلية
٣- تسجيل تلقى اللقاح عبر موقع وزارة الصحة

٤. حدِّد وسيلة اتصال جديدة قد تساعد في توفير الوقت والتكلفة.

استخدام تطبيق الواتساب لاجراء المحادثات والفيديو كونفرانس

السؤال الرئيسي HANY 2024

٤ كيف تغيّرت وسائل النقل والاتصالات عبر الزمن؟

فى ضوء التطور التكنولوجى الحديث اصبحت وسائل النقل والاتصالات اسرع ويمكن تخطى مسافات كبيرة والسفر عبر الزمن من خلال الاجهزة والترابط بين دول العالم بكل سهولة

نشاط

٥ أُكتب رسالة لأحد أصدقائك تنصحه فيها بالعمل على نشر آداب المرور والتعريف بمخاطر السرعة الزائدة.

صديقى / ..... عند استخدامك احد وسائل النقل عليك الالتزام بالاتى :
١- عدم استخدام المقاعد المخصصة لكبار السن او المرضى او الحوامل او ذوى الاحتياجات الخاصة
٢- عدم الكتابة على وسائل النقل
٣- عدم إلقاء الحجارة على القطارات اثناء سيرها
٤- افساح الطريقلعربات الاسعاف
٥- العبور من اماكن عبور المشاة
٦- عدم القيادة بسرعة

مذكرات جاهزة
mozkratgahza.com
KTABYEG.COM