2025

الصف الرابع الابتدائي
الفصل الدراسي الثاني
4

فلسطين قضيتي

نسخة خاصة تضامنا مع القضية الفلسطينية

أصحاب الأرض

المتفوق

دراسات

إعداد

أ/ محمد وهبة

مراجعة أ/ حاتم عاطف

واتساب سلسلة المتفوق
01020508205

4

جروب المتفوق على فيسبوك

قناة المتفوق على يوتيوب

جروب المتفوق على تيليجرام

مراجعة الشهر

للتبرع لإغاثة أهل غزة اتصل على 15322
الهلال الأحمر المصري

DESIGNED BY JOHN EHAB 01155278995

KTABYEG.COM

بنك أسئلة شهر فبراير

السؤال الأول

أكمل العبارات الاتية

1. تظهر العشوائيات في المحافظات .....
2. يتحدث أهل النوبة اللغة .....
3. يتولى رئيس الجمهورية الرئاسة عن طريق .....
4. انشأت الدولة العديد من المدارس لمواجهة مشكلة .....
5. الجهة المسئولة عن سن القوانين في مصر هي .....

6- يقوم ..... بإجراء التعداد السكاني لمصر

7- يقوم بتمثيل مصر محليا ودوليا .....

8- تشارك..... رئيس الجمهورية في وضع الخطة العامة للدولة

9- أكثر المشكلات الاجتماعية في مصر هي .....

10- أكثر محافظات مصر سكانا هي محافظة .....

11- أقل محافظات مصر سكانا هي محافظة .....

12- ترتفع نسبة الامية بين سكان .....

13- تسعى الدولة الى تقليل عدد افراد الاسرة الواحدة عن طريق .....

14- الحرفة السائدة لسكان الصحاري هي حرفة .....

15- من اشهر الالآت الموسيقية المستخدمة في مدن القناة آلة .....

16- قامت الدولة بإنشاء متحف السيرة الهلالية في محافظة .....

17- تظهر ..... تقديرات لعدد السكان

18- نقص فرص العمل ببين سكان الريف أدى الى انخفاض .....

19- ينتشر في سيناء سباقات .....

20- ثاني محافظات مصر من حيث الامية محافظة .....

21- السلطة ..... هي سلطة مستقلة تتولاها المحاكم المتنوعة

22- الوظيفة الحالية المقابلة للملك قديما هي .....

23- يوجد نقش يظهر فن التحطيب على حائط معبد .....

24- يعمل معظم سكان ..... في التجارة والسياحة والخدمات التعليمية

25- يشتهر سكان صعيد مصر بالعزف على آلة .....

26- تعد محافظتي من محافظات .....

KTABYEG.COM

27- تعد جامعة ..... اول جامعة في التاريخ
28- الجهة المسئولة عن سن القوانين في الدولة هي .....
29- يحتفل سكان واحة سيوة بعيد حصاد التمور والزيتون في عيد .....
30- أكثر محافظات مصر من حيث الامية .....
31- عدم قدرة الفرد على القراءة والكتابة تسمى .....
32- اعداد الموازنة العامة للدولة من مهام .....و.....

السؤال الثاني

اختر الإجابة الصحيحة مما بين القوسين

1- يتم إجراء حصر شامل للسكان في مصر كل.....
(عشر سنة – عشر سنوات – عشرين سنة – خمسة عشر سنة)

2- إذا أرادت الدولة جمع بيانات عن سكانها لتلبية احتياجاتهم في المستقبل فعليها إجراء. .....
(حصر للاحتياجات – حصر للوفيات – تعداد سكاني – حصر للوفيات)

3- يتم إجراء حصر شامل للسكان في مصر كل عشر سنوات عن طريق .....
(وزارة الصحة - الجهاز المركزي للرقابة الإدارية - الجهاز المركزي للتعبئة العامة والاحصاء – وزارة السياحة)

4- النشاط الاقتصادي لسكان الحضر هو.....
(الرعي – الزراعة – الصناعة – تربية الحيوانات)

5- النشاط الاقتصادي لسكان الريف هو.....
(الرعي – الزراعة – الصناعة – التجارة)

6- إذا دعيت إلى إلقاء ندوة لشباب الريف فمن الأفضل أن يكون موضوعها عن.....
(اهمية حرفة الرعي – اهمية تنظيم الاسرة – اهمية التعدين - ضرورة الهجرة إلى المدن)

7- النشاط الاقتصادي لسكان البدو هو.....
(الرعي – الزراعة – الصناعة – التجارة)

8- عندما تريد الإقامة في محافظة ريفية فعليك التوجه إلى محافظة.....
(كفر الشيخ – القاهرة – بور سعيد – السويس)

9- المحافظة الاقل سكانا في جمهورية مصر العربية هي.....
(القاهرة – جنوب سيناء – الجيزة – مطروح)

10- المحافظة الاكثر سكانا في جمهورية مصر العربية هي.....
(القاهرة – جنوب سيناء – الجيزة – مطروح)

11- مشكلة الأمية في مصر من المشكلات .....

KTABYEG.COM

(الاقتصادية –السياسية – الاجتماعية – النفسية)

12- ثاني أعلى محافظات مصر من حيث نسبة الأمية محافظة .....

(الجيزة – المنيا – قنا – البحر الاحمر)

13- عندما تريد الإقامة في محافظة حضرية فعليك التوجه إلى محافظة .....

(بورسعيد – قنا – مطروح – الجيزة)

14- تنتشر رقصة البمبوطية بين سكان محافظة.....

(الإسكندرية –قنا - القاهرة – السويس)

15- يسمى عيد حصاد التمور والزيتون في واحة..... بعيد السياحة

(الداخلة – الخارجة – سيوة – الفرافرة)

16- يحتفل سكان الواحة بعيد حصاد التمور والزيتون في منتصف شهر.....

(مارس – مايو – اكتوبر – فبراير)

17- ينتشر التحطيب في محافظات.....

(شمال سيناء - الوجه القبلي - الوجه البحري – قناة السويس)

18- يشتهر بدو سيناء بتنظيم سباقات .....

(الغوص – الهجن – الغناء – العزف)

19- اليوم العالمي للنوبة أشهر المناسبات في محافظة.....

(الأقصر - أسوان - سوهاج – المنيا)

20- ترجع زيادة عدد أفراد الأسرة في الريف إلي.....

(زواج الأقارب- الزواج المبكر – ارتفاع مستوى المعيشة - تأخر سن الزواج)

21- يؤخذ رأيه في مشروعات القوانين الجديدة .....

(المجلس المحلي – مجلس النواب – مجلس الشيوخ – المحافظ)

22- يتولى رئيس الجمهورية الرئاسة عن طريق .....

(التعيين – الانتخابات – التوريث – التحكيم)

23- أي من المحافظات التالية تشتهر بعيد السياحة ؟.....

(الوادي الجديد - جنوب سيناء - مطروح - القاهرة)

24- يمثل السلطة التشريعية في مصر.....

(مجلس النواب - مجلس الدولة - مجلس الوزراء - المجلس المحلى)

25- متابعة جودة الخدمات والمرافق في محافظتي من مهام .....

(الوزير – المحافظ – رئيس الجمهورية – الوزراء)

26- تؤدي مشكلات الأمية والفقر والبطالة إلى ارتفاع.....

(معدل الرفاهية - معدل الجريمة - الدخل القومي- متوسط عمر الفرد)

27- ثالث المحافظات المصرية من حيث انخفاض نسبة الأمية هي.....

(البحر الاحمر - بورسعيد - الوادي الجديد - المنيا)

KTABYEG.COM

28- سباق الهجن هي رياضة تراثية يتم فيها التسابق بـ.....
(الخيول - الإبل - الحمير - البقر)

29- تسعى مصر للقضاء على الأمية الهجائية لذا أنشأت .....
(الهيئة القومية للتامين الاجتماعي - الهيئة العامة لتعليم الكبار - الهيئة العامة للتأمين الصحي)

30- تمثل الحكومة السلطة.....
(التشريعية – التنفيذية – القضائية – الدولية)

31- السلطة القضائية تتمثل في.....
(المحاكم - رئيس الجمهورية - الحكومة - مجلس النواب)

32- إذا تعرض أحد سكان محافظة القاهرة لمشكلة ما فإن الشخص المسئول عن حمايته هو .....
(محافظ القاهرة – وزير العدل – رئيس الوزراء – وزير الداخلية)

33- السلطة المستقلة في مصر تمثلها .....المتنوعة
(الوزارات – المحاكم – المستشفيات – المدارس)

34- تعد البطالة احدى نتائج مشكلة .....
(الامية – الخرافات – التلوث – الازدحام)

35- تَشَابَه سكان الصعيد في فن التحطيب مع الحضارة .....
(الفارسية - المصرية القديمة - الرومانية - العراقية القديمة)

36- أنشأت الدولة في محافظة قنا متحفا للحفاظ على .....
(آلة السمسمية - رقصة البمبوطية - السيرة الهلالية - اللغة النوبية)

37- تعيين المحافظ من مهام .....
(رئيس الجمهورية – رئيس الوزراء – الوزير – القاضي)

38- تسعى الدولة الى تقليل عدد الاطفال في الاسرة الواحدة عن طريق .....
(بناء المدارس – تنظيم الاسرة – الزواج المبكر – تأخير سن الزواج)

39- تؤثر ..... على الفرد والمجتمع تأثيرا سلبيا
(التنمية - الزراعة - الصناعة - الامية)

40- تمثل المحاكم المتنوعة السلطة .....
(القضائية – التنفيذية – التشريعية – الخارجية)

السؤال الثالث
ضع علامة صح او علامة خطأ

1- تبذل الدولة جهوداً كبيرة لاستقرار سكان البدو . ( )
2- يزيد عدد سكان مصر يومياً بسبب كثرة الوفيات ( )
3- يتجه سكان الحضر للهجرة الى المناطق الريفية . ( )
4- يمثل تعداد 2017 هو اول تعداد سكاني في تاريخ مصر . ( )

KTABYEG.COM

5- يساهم تنوع أنماط السكان في مصر في تحقيق التكامل ( )
6- تخلو بورسعيد من المناطق الريفية لذلك هي محافظة حضرية . ( )
7- تعد جامعة أون أول جامعة في التاريخ ( )
8- يتولى رئيس الجمهورية الرئاسة بالانتخاب. ( )
9- تخضع السلطة التنفيذية للرقابة من السلطة التشريعية. ( )
10- يقابل منصب رئيس الوزراء حالياً منصب الوزير قديماً ( )
11- عدم معرفة القراءة والكتابة هي أمية معلوماتية ( )
12- تخضع السلطة التنفيذية للرقابة من السلطة التشريعية ( )
13- تعتبر الحكومة جزءا من السلطة التنفيذية ( )
14- تساعد الحكومة رئيس الجمهورية لإدارة شئون البلاد ( )
15- - يرجع فن التحطيب الى المصريين القدماء . ( )
16- البطالة من المشكلات الاجتماعية التى تعوق خطط التنمية في مصر ( )
17- يشتهر سكان محافظة السويس برقصة البمبوطية ( )
18- ترتفع معدلات البطالة بين الذكور أكثر من الاناث ( )
19- يعد سباقات الهجن رياضة تراثية تشتهر بها سكان سيناء ( )
20- الجيزة هي أعلي محافظات مصر من حيث عدد السكان ( )
21- يرجع ارتفاع نسبة الأمية الهجائية إلى التحاق جميع الأطفال بالمدارس ( )
22- يعتبر إنشاء الدولة للهيئة العامة لتعليم الكبار احدي جهود الدولة للحد من الأمية . ( )
23- إذا كنت من سكان محافظة المنيا فأنت تسكن في أعلى محافظات مصر من حيث نسبة الأمية ( ) ( )
24- تطوير العشوائيات في منطقة السيدة زينب بالقاهرة من مسئوليات المحافظ ( )
25- يتشابه حاكم الأقليم قديماً بمنصب رئيس الوزارء حالياً . ( )
26- تتشابه لهجات السكان في كل البيئات المصرية . ( )
27- يساهم التراث الثقافي المصري في زيادة الدخل القومي . ( )
28- تظهر الساعة السكانية نتائج التعداد السكاني الذي يتم إجراؤه كل عشر سنوات . ( )
29- يتسرب بعض التلاميذ من المدارس بسبب الفقر. ( )
30- من الفنون الشعبية المنتشرة بصعيد مصر فن التحطيب ( )
31- تتشابه مظاهر احتفالنا بعيد شم النسيم حاليا مع احتفال أجدادنا المصريين القدماء ( )
32- يساهم التراث الثقافي المصري في زيادة الدخل القومي . ( )
33- ترتفع الأمية والبطالة في الريف عن الحضر ( )
34- كان على رأس نظام الحكم في مصر الوزير ( )
35- تشتهر محافظة بور سعيد بإنشاد السيرة الهلالية. ( )

KTABYEG.COM

36- يتساوى عدد السكان في محافظات مصر. ( )
37- يحتفل أهل سيوة بمحافظة مطروح بعيد حصاد التمور والزيتون. ( )
38- الأمية توجد في مصر فقط. ( )
39- مجلس النواب هو المسئول عن وضع القوانين في الدولة. ( )

السؤال الرابع
أكتب ما تشير الية العبارات الاتية

1- تظهر تقديرات لعدد سكان مصر ( )
2- عملية حصر شامل للسكان لتحديد الخدمات التي يحتاجونها تسمى ( )
3- السكان الذين يسكنون القرى ويعملون بالزراعة وتربية الحيوانات. ( )
4- السكان الذين يسكنون المدن ويعملون في الصناعة والتجارة والسياحة. ( )
5- الذين يسكنون الصحارى المصرية ويعملون بحرفة الرعى ( )
6- إحدى مبادرات الدولة لتنمية الريف المصري. ( )
7- مناطق ظهرت بسبب هجرة سكان الريف إلى المدن. ( )
8- عيد يجذب السياح في واحة سيوة ( )
9- معبد يوجد فيه دليل على فن التحطيب قديماً ( )
10- متحف أنشأتها منظمة اليونسكو في أسوان. ( )
11- نوع من الكتابة اخترعه المصريين القدماء. ( )
12- هيئة أنشأتها الدولة عام 1992م للقضاء على الأمية. ( )
13- عدم قدرة الفرد على القراءة والكتابة. ( )
14- سلطة مستقله تتولاها المحاكم المتنوعه ( )
15- سلطة تشريعية تؤخذ رأيها في عقد معاهدات الصلح ( )
16- سلطة تتمثل فى رئيس الجمهورية والحكومة والمحافظون ( )
17- يمثل السلطة التشريعية ويقوم بسن القوانين في الدولة ( )
18- منصب في مصر القديمة يقابله حالياً منصب المحافظ. ( )
19- الشخص المسئول عن إدارة شئون المحافظة ( )

السؤال الخامس
صوب ما تحته خط

1- يُعد الجهاز القومي للتأمينات هو المسئول عن إجراء التعداد السكاني
2- يُعد تعداد ٢٠١٧م أول تعداد سكاني قامت به مصر

KTABYEG.COM

3- تعد محافظة الإسكندرية أعلى محافظات مصر سكانا
4- يعتبر الجمباز من الفنون الترفيهية لسكان الصعيد.
5- تم إنشاء متحف السيرة الهلالية بمحافظة الأقصر.
6- يحرص أهل سيناء على إقامة سباقات السيارات
7- اخترع المصريين القدماء الكتابة البابلية
8- استخدم المصريين القدماء القماش في الكتابة
9- تعد جامعة منف اول جامعة ف التاريخ
10- تعتبر السلطة التشريعية سلطة مستقلة
11- يتم اختيار رئيس الجمهورية عن طريق التعيين
12- يتشابه منصب حاكم الاقليم في مصر قديمًا مع منصب رئيس الجمهورية

السؤال الرابع

أجب عن الأسئلة الاتية

أولا :بم تفسر

1- أهمية التعداد السكاني ؟
2- أهمية الساعة السكانية ؟
3- تعد محافظة القاهرة أكثر محافظات مصر سكانا ؟
4- انخفاض عدد سكان محافظة جنوب سيناء؟
5- انخفاض نسبة الامية بين سكان الحضر؟
6- انخفاض مستوى المعيشة في الريف ؟
7- ظهور العشوائيات في المدن؟
8- زيادة حجم الأسرة في الريف عن الحضر ؟
9- اطلقت الدولة مبادرة حياة كريمة في الريف المصري ؟
10- أهمية التراث الثقافي المصري؟
11- انشاء منظمة اليونسكو لمتحف النوبة في أسوان ؟
12- إنشاء الدولة متحف السيرة الهلالية في قنا ؟
13- تسمية عيد الحصاد في واحة سيوة بعيد السياحة ؟
14- لماذا يحرص أهل سيناء على اقامة سباقات الهجن ؟
15- انتشار الامية بين سكان مصر ؟
16- احتفال منظمة اليونسكو باليوم الدولي لمحو الامية في8 من شهر سبتمبر من كل عام ؟
17- أهمية الكتابة الهيروغليفية عند المصريين القدماء ؟

KTABYEG.COM

18- قدوم طلاب العلم الي مصر في عصر المصريين القدماء ؟
19- أهمية منصب رئيس الجمهورية ؟
20- أهمية السلطة القضائية ؟
21- أهمية مجلس النواب المصري؟
22- تعيين محافظ لكل محافظة ؟
23- تعيين حاكم لكل إقليم في مصر القديمة ؟
24- أهمية الحاكم قديما ؟
25- أهمية الوزير قديما ؟

ما النتائج المترتبة على :ثانيا :

1- صعوبة مظاهر السطح في جنوب سيناء؟
2- هجرة سكان الريف الى الحضر ؟
3- تنوع أنماط السكان في مصر ؟
4- اهتمام الدولة بالتراث الثقافي ؟
5- انتشار الامية بين سكان مصر؟
6- انشاء الدولة العديد من المدارس ؟
7- انتشار البطالة بين سكان مصر ؟
8- اختراع المصريين القدماء الكتابة الهروغليفية ؟
9- ضعف المستوى الاقتصادي لبعض الاسر المصرية ؟

ثالثا : دلل على صحة العبارات الاتية

1- مصر من أقدم الدول التي وضعت نظام للحكم ؟
2- يرجع فن التحطيب الى عصر المصريين القدماء ؟
3- اهتمام الدولة بالتراث الثقافي في صعيد مصر ؟
4- اهتمام مصر بالقضاء على الامية ؟
5- تتعدد مهام رئيس الجمهورية ؟

رابعا : ما العلاقة بين :

1- الجهاز المركزي للتعبئة العامة والحصاء وتلبية احتياجات السكان ؟
2- السياحة وواحة سيوة ؟
3- الامية وفرص العمل ؟
4- مجلس النواب والقوانين ؟

KTABYEG.COM

السؤال الخامس

أسئلة الخرائط والرسومات

أولا :الخرائط

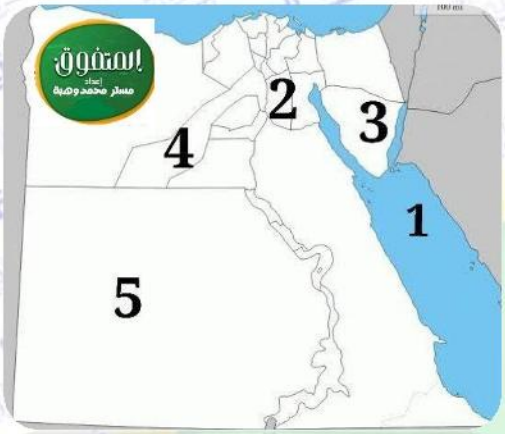

- لاحظ الخريطة الاتية ثم اكتب مدلول الأرقام :-

1- البحر .....
2- اعلى محافظات مصر سكانا .....
3- اقل محافظات مصر سكانا .....
4- محافظة يزيد سكانها عن 8 مليون نسمة .....
5- محافظة يقل عدد سكانها عن مليون نسمة .....

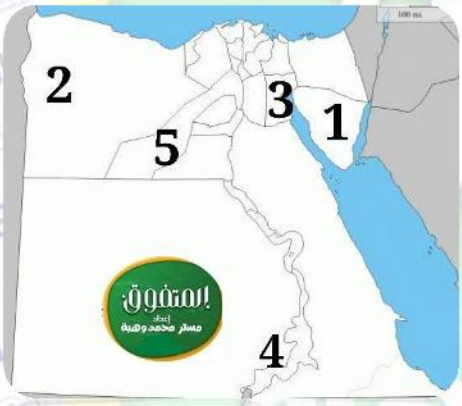

- لاحظ الخريطة الاتية ثم أكتب ما تشير اليه كل عبارة ؟

1- محافظة حضرية ( )
2- محافظة تشتهر بسباقات ( )
3- منطقة تشتهر بعيد السياحة ( )
4- منطقة تشتهر بالعزف على السمسمية ( )
5- محافظة بها متحف النوبة ( )

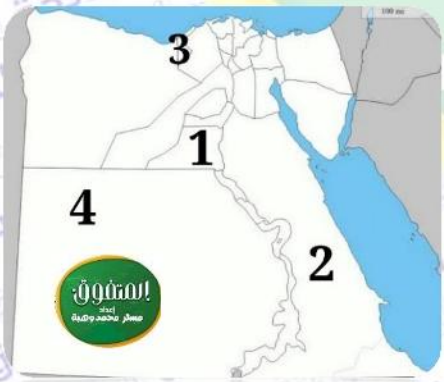

- لاحظ الخريطة الاتية ثم اكتب مدلول الأرقام :-

1- اعلى محافظات مصر أمية .....
2- محافظة .....
3- محافظة حضرية .....
4- محافظة يزيد بها نسبة المتعلمين وهي .....

KTABYEG.COM

ثانيا : الرسومات

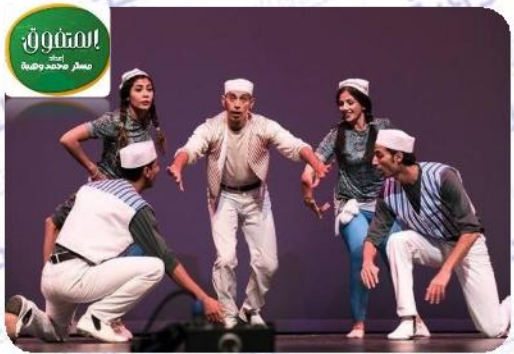

الصورة التي أمامك تعبر عن احدى الفنون الشعبية في مدن القناة

1- اذكر اسم هذا الفن ؟.....
2- حدد الالة المرتبطة به .....
3- اذكر مدينة واحدة من مدن القناة ؟.....

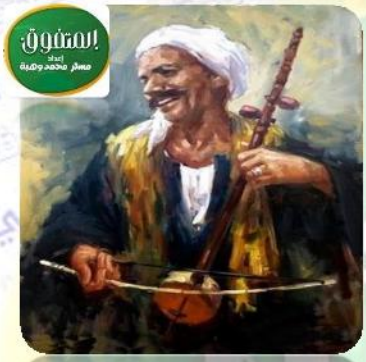

الصورة التي أمامك تعبر عن احدى الفنون الشعبية في صعيد مصر

1- اذكر اسم هذا الفن ؟.....
2- بما يسمى هذا الرجل هناك .....
3- ما اسم الالة التي يعزف عليها .....
4- قامت الدولة بإنشاء متحف خاص بهذا الفن في محافظة .....

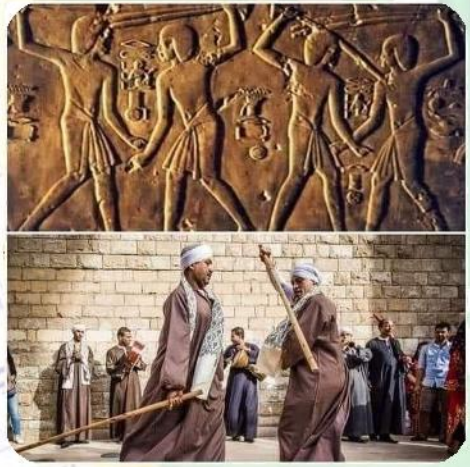

امامك صورة لإحدى الفنون التي ترجع الى عصر المصريين القدماء تأملها جيدا ثم أجب ؟

1- حدد اسم الفن .....
2- اذكر اسم الملك الموجود في الصورة .....
3- اين يشتهر حاليا .....

تم بحمد الله وتوفيقه الانتهاء من مراجعة شهر فبراير
مادة الدراسات الاجتماعيةللصف الرابع الابتدائي
مع أطيب امنياتي لكم بالنجاح والتوفيق
الأستاذ: محمد وهبه

KTABYEG.COM

السؤال أكمل العبارات الاتية بما يناسبها

1. تظهر العشوائيات في المحافظات الحضرية
2. يتحدث أهل النوبة اللغة النوبية
3. يتولى رئيس الجمهورية الرئاسة عن طريق الانتخاب
4. انشأت الدولة العديد من المدارس لمواجهة مشكلة الامية
5. الجهة المسئولة عن سن القوانين في مصر هي مجلس النواب
6- يقوم الجهاز المركزي للتعبة العامة والاحصاء بإجراء التعداد السكاني لمصر
7- يقوم بتمثيل مصر محليا ودوليا رئيس الجمهورية
8- تشارك الحكومة رئيس الجمهورية في وضع الخطة العامة للدولة
9- أكثر المشكلات الاجتماعية في مصر هي الامية
10- أكثر محافظات مصر سكانا هي محافظة القاهرة
11- أقل محافظات مصر سكانا هي محافظة جنوب سيناء
12- ترتفع نسبة الامية بين سكان الريف
13- تسعى الدولة الى تقليل عدد افراد الاسرة الواحدة عن طريق تنظيم النسل
14- الحرفة السائدة لسكان الصحاري هي حرفة الرعى
15- من اشهر الالآت الموسيقية المستخدمة في مدن القناة آلة السمسمية
16- قامت الدولة بإنشاء متحف السيرة الهلالية في محافظة قنا
17- تظهر الساعة السكانية تقديرات لعدد السكان
18- استمر التعداد السكاني في عصر الدولة الاسلامية مدة ستة أشهر
19- ينتشر في سيناء سباقات الهجن
20- ثاني محافظات مصر من حيث الامية محافظة بني سويف
21- السلطة القضائية هي سلطة مستقلة تتولاها المحاكم المتنوعة
22- الوظيفة الحالية المقابلة للملك قديما هي رئيس الجمهورية
23- يعمل معظم سكان الحضر في التجارة والسياحة والخدمات التعليمية
24- يشتهر سكان صعيد مصر بالعزف على آلة الربابة
25- تعد محافظتي من محافظات .....(متروكة للطالب حسب محافظته)
26- تعد جامعة أون اول جامعة في التاريخ

KTABYEG.COM

27- الجهة المسئولة عن سن القوانين في الدولة هي مجلس النواب
28- يحتفل سكان واحة سيوة بعيد حصاد التمور والزيتون في عيد السياحة
29- أكثر محافظات مصر من حيث الامية المنيا
30- عدم قدرة الفرد على القراءة والكتابة تسمى أمية هجائية
31- اعداد الموازنة العامة للدولة من مهام رئيس الجمهورية والحكومة

السؤال اختر الإجابة الصحيحة مما بين القوسين

1- يتم إجراء حصر شامل للسكان في مصر كل.....
(خمس سنوات – عشر سنوات – عشرين سنة – خمسة عشر سنة)

2- إذا أرادت الدولة جمع بيانات عن سكانها لتلبية احتياجاتهم في المستقبل فعليها إجراء. .....
(حصر للاحتياجات – حصر للوفيات – تعداد سكاني – حصر للوفيات)

3- يتم إجراء حصر شامل للسكان في مصر كل عشر سنوات عن طريق .....
(وزارة الصحة - الجهاز المركزي للرقابة الإدارية - الجهاز المركزي للتعبئة العامة والاحصاء – وزارة السياحة)

4- النشاط الاقتصادي لسكان الحضر هو.....
(الرعي – الزراعة – الصناعة – تربية الحيوانات)

5- النشاط الاقتصادي لسكان الريف هو.....
(الرعي – الزراعة – الصناعة – التجارة)

6- إذا دعيت إلى إلقاء ندوة لشباب الريف فمن الأفضل أن يكون موضوعها عن.....
(اهمية حرفة الرعي – اهمية تنظيم الاسرة – اهمية التعدين - ضرورة الهجرة إلى المدن)

7- النشاط الاقتصادي لسكان البدو هو.....
(الرعي – الزراعة – الصناعة – التجارة)

8- عندما تريد الإقامة في محافظة ريفية فعليك التوجه إلى محافظة.....
(كفر الشيخ – القاهرة – بور سعيد – السويس)

9- المحافظة الاقل سكانا في جمهورية مصر العربية هي.....
(القاهرة – جنوب سيناء – الجيزة – مطروح

10- المحافظة الاكثر سكانا في جمهورية مصر العربية هي.....
(القاهرة – جنوب سيناء – الجيزة – مطروح)

11- مشكلة الأمية في مصر من المشكلات .....
(الاقتصادية –السياسية – الاجتماعية – النفسية)

12- ثاني أعلى محافظات مصر من حيث نسبة الأمية محافظة .....

KTABYEG.COM

(الجيزة – المنيا – قنا – البحر الاحمر)

13- عندما تريد الإقامة في محافظة حضرية فعليك التوجه إلى محافظة .....

(بورسعيد – قنا – مطروح – الجيزة)

14- تنتشر رقصة البمبوطية بين سكان محافظة.....

(الإسكندرية –قنا - القاهرة – السويس)

15- يسمى عيد حصاد التمور والزيتون في واحة..... بعيد السياحة

(الداخلة – الخارجة – سيوة – الفرارفرة)

16- يحتفل سكان الواحات بعيد حصاد التمور والزيتون في منتصف شهر.....

(مارس – مايو – اكتوبر – فبراير)

17- ينتشر التحطيب في محافظات.....

(شمال سيناء - الوجه القبلي - الوجه البحري – قناة السويس)

18- يشتهر بدو سيناء بتنظيم سباقات .....

(الغوص – الهجن – الغناء – العزف)

19- اليوم العالمي للنوبة أشهر المناسبات في محافظة.....

(الأقصر - أسوان - سوهاج – المنيا)

20- ترجع زيادة عدد أفراد الأسرة في الريف إلي.....

(زواج الأقارب- الزواج المبكر – ارتفاع مستوى المعيشة - تأخر سن الزواج)

21- يتولى رئيس الجمهورية الرئاسة عن طريق .....

(التعيين – الانتخابات – التوريث – التحكيم)

22- مواطن يجهل استخدام الإنترنت، إذا فهو يعاني من الأمية .....

(الهجائية - المعلوماتية - الاقتصادية - السياسية)

23- أي من المحافظات التالية تشتهر بعيد السياحة ؟.....

(الوادي الجديد - جنوب سيناء - مطروح - القاهرة)

24- يمثل السلطة التشريعية في مصر.....

(مجلس النواب - مجلس الدولة - مجلس الوزراء - المجلس المحلى)

25- متابعة جودة الخدمات والمرافق في محافظتي من مهام .....

(الوزير – المحافظ – رئيس الجمهورية – الوزراء)

26- تؤدي مشكلات الأمية والفقر والبطالة إلى ارتفاع.....

(معدل الرفاهية - معدل الجريمة - الدخل القومي- متوسط عمر الفرد)

27- ثالث المحافظات المصرية من حيث انخفاض نسبة الأمية هي.....

(البحر الاحمر - بورسعيد - الوادي الجديد - المنيا)

28- سباق الهجن هي رياضة تراثية يتم فيها التسابق بـ.....

(الخيول - الإبل - الحمير - البقر)

KTABYEG.COM

29- تسعى مصر للقضاء على الأمية الهجائية لذا أنشأت .....
(الهيئة القومية للتامين الاجتماعي - الهيئة العامة لتعليم الكبار - الهيئة العامة للتأمين الصحي)

30- تمثل الحكومة السلطة.....
(التشريعية – التنفيذية – القضائية – الدولية)

31- السلطة القضائية تتمثل في.....
(المحاكم - رئيس الجمهورية - الحكومة - مجلس النواب)

32- إذا تعرض أحد سكان محافظة القاهرة لمشكلة ما فإن الشخص المسئول عن حمايته هو .....
(محافظ القاهرة – وزير العدل – رئيس الوزراء – وزير الداخلية)

33- السلطة المستقلة في مصر تمثلها .....المتنوعة
(الوزارات – المحاكم – المستشفيات – المدارس)

34- تعد البطالة احدى نتائج مشكلة .....
(الامية – الخرافات – التلوث – الازدحام)

35- تَشَابَه سكان الصعيد في فن التحطيب مع الحضارة .....
(الفارسية - المصرية القديمة - الرومانية - العراقية القديمة)

36- أنشأت الدولة في محافظة قنا متحفا للحفاظ على .....
(آلة السمسمية - رقصة البمبوطية - السيرة الهلالية - اللغة النوبية)

السؤال الثالث ضع علامة صح او علامة غلط

1- تبذل الدولة جهوداً كبيرة لاستقرار سكان البدو . (✓)
2- يزيد عدد سكان مصر يومياً بسبب كثرة الوفيات (✗)
3- يتجه سكان الحضر للهجرة الى المناطق الريفية . (✗)
4- يمثل تعداد 2017 هو اول تعداد سكاني في تاريخ مصر . (✗)
5- يساهم تنوع أنماط السكان في مصر في تحقيق التكامل (✓)
6- تخلو بورسعيد من المناطق الريفية لذلك هي محافظة حضرية . (✓)
7- تعد جامعة أون أول جامعة في التاريخ (✓)
8- يتولى رئيس الجمهورية الرئاسة بالانتخاب. (✓)
9- تخضع السلطة التنفيذية للرقابة من السلطة التشريعية. (✓)

10- يقابل منصب رئيس الوزراء حالياً منصب الوزير قديماً (✓)
11- عدم معرفة القراءة والكتابة هي أمية معلوماتية (×)
12- تخضع السلطة التنفيذية للرقابة من السلطة التشريعية (✓)
13- تعتبر الحكومة جزءا من السلطة التنفيذية (✓)
14- تساعد الحكومة رئيس الجمهورية لإدارة شئون البلاد (✓)
15- - يرجع فن التحطيب الى المصريين القدماء . (✓)
16- البطالة من المشكلات الاجتماعية التى تعوق خطط التنمية في مصر (✓)
17- يشتهر سكان محافظة السويس برقصة البمبوطية (✓)
18- ترتفع معدلات البطالة بين الذكور أكثر من الاناث (×)
19- يعد سباقات الهجن رياضة تراثية تشتهر بها سكان سيناء (✓)
20- الجيزة هي أعلي محافظات مصر من حيث عدد السكان (×)
21- يرجع ارتفاع نسبة الأمية الهجائية إلى التحاق جميع الأطفال بالمدارس (×)
22- يعتبر إنشاء الدولة للهيئة العامة لتعليم الكبار احدي جهود الدولة للحد من الأمية (✓)
23- إذا كنت من سكان محافظة المنيا فأنت تسكن في أعلى محافظات مصر من حيث نسبة الأمية (✓)
24- تطوير العشوائيات في منطقة السيدة زينب بالقاهرة من مسئوليات المحافظ (✓)
25- يتشابه حاكم الأقليم قديماً بمنصب رئيس الوزراء حالياً . (×)
26- تتشابه لهجات السكان في كل البيئات المصرية . (×)
27- يساهم التراث الثقافي المصري في زيادة الدخل القومي . (✓)
28- تظهر الساعة السكانية نتائج التعداد السكاني الذي يتم إجراؤه كل عشر سنوات . (×)
29- يتسرب بعض التلاميذ من المدارس بسبب الفقر. (✓)
30- من الفنون الشعبية المنتشرة بصعيد مصر فن التحطيب (✓)
31- تتشابه مظاهر احتفالنا بعيد شم النسيم حاليا مع احتفال أجدادنا المصريين القدماء (✓)
32- يساهم التراث الثقافي المصري في زيادة الدخل القومي . (✓)
33- ترتفع الأمية والبطالة في الريف عن الحضر (✓)
34- كان على رأس نظام الحكم في مصر الوزير (×)
35- تشتهر محافظة بور سعيد بإنشاد السيرة الهلالية. (×)
36- يتساوى عدد السكان في محافظات مصر. (×)
37- يحتفل أهل سيوة بمحافظة مطروح بعيد حصاد التمور والزيتون. (✓)
38- الأمية توجد في مصر فقط. (×)
39- مجلس النواب هو المسئول عن وضع القوانين في الدولة. (✓)

السؤال أكتب ما تشير اليه العبارات الاتيه

1. تظهر تقديرات لعدد سكان مصر (الساعة السكانية)
2. عملية حصر شامل للسكان لتحديد الخدمات التي يحتاجونها (التعداد السكاني)
3. السكان الذين يسكنون القرى ويعملون بالزراعة وتربية الحيوانات. (الريف)
4. السكان الذين يسكنون المدن ويعملون في الصناعة والتجارة والسياحة. (الحضر)
5. الذين يسكنون الصحارى المصرية ويعملون بحرفة الرعى (البدو)
6. إحدى مبادرات الدولة لتنمية الريف المصري. (حياة كريمة)
7. مناطق ظهرت بسبب هجرة سكان الريف إلى المدن. (العشوائيات)
8. عيد يجذب السياح في واحة سيوة (عيد السياحة)
9. معبد وجود فيه دليل على فن التحطيب قديماً (الكرنك)
10. متحف أنشأتها منظمة اليونسكو في أسوان. (متحف النوبة)
11. نوع من الكتابة اخترعه المصريين القدماء. (الهيروغليفية)
12. هيئة أنشأتها الدولة عام 1992م للقضاء على الأمية. (الهيئة العامة لتعليم الكبار)
13. عدم قدرة الفرد على القراءة والكتابة. (أمية هجائية)
14. سلطة مستقله تتولاها المحاكم المتنوعه (السلطة القضائية)
15. سلطة تشريعية تؤخذ رأيها في عقد معاهدات الصلح (مجلس الشيوخ)
16. سلطة تتمثل فى رئيس الجمهورية والحكومة والمحافظون (السلطة التنفيذية)
17. يمثل السلطة التشريعية ويقوم بسن القوانين في الدولة (مجلس النواب)
18. منصب في مصر القديمة يقابله حالياً منصب المحافظ. (حاكم الاقاليم)
19. الشخص المسئول عن إدارة شئون المحافظة (المحافظ)

السؤال الخامس صوب ما تحته خط

1- يُعد الجهاز القومي للتأمينات هو المسئول عن إجراء التعداد السكاني (الجهاز المركزي للتعبئة العامة والاحصاء)
2- يُعد تعداد ٢٠١٧م أول تعداد سكاني قامت به مصر (اخر)
3- تعد محافظة الإسكندرية أعلى محافظات مصر سكانا (القاهرة)
4- يعتبر الجمباز من الفنون الترفيهية لسكان الصعيد. (التحطيب)

KTABYEG.COM

5- تم إنشاء متحف السيرة الهلالية بمحافظة الأقصر. (قنا)
6- يحرص أهل سيناء على إقامة سباقات السيارات (الهجن)
7- اخترع المصريين القدماء الكتابة البابلية (الهيروغليفية)
8- استخدمالمصريين القدماء القماش في الكتابة (البردي)
9- تعد جامعة منف اول جامعة ف التاريخ (أون)
10- تعتبر السلطة التشريعية سلطة مستقلة (القضائية)
11- يتم اختيار رئيس الجمهورية عن طريق التعيين (الانتخاب)
12- يتشابه منصب حاكم الاقليم في مصر قديمًا مع منصب رئيس الجمهورية (المحافظ)

السؤال بم تفسر

1- أهمية التعداد السكاني ؟
تحديد الخدمات التي يحتاجها السكان في الحاضر والمستقبل
2- أهمية الساعة السكانية ؟
تظهر تقديرات لأعداد السكان
3- تعد محافظة القاهرة أكثر محافظات مصر سكانا ؟
لأنها العاصمة
4- انخفاض عدد سكان محافظة جنوب سيناء؟
بسبب صعوبة مظاهر السطح وندرة موارد المياة
5- انخفاض نسبة الامية بين سكان الحضر؟
بسبب انتشار المدارس – ارتفاع مستوى المعيشة
6- انخفاض مستوى المعيشة في الريف ؟
بسبب قلة الخدمات ونقص فرص العمل
7- ظهور العشوائيات في المدن؟
بسبب هجرة السكان من الريف الى المدن
8- زيادة حجم الأسرة في الريف عن الحضر ؟
بسبب الزواج المبكر وكثرة الانجاب
9- اطلقت الدولة مبادرة حياة كريمة في الريف المصري ؟
لتنمية الريف المصري
10- أهمية التراث الثقافي المصري؟
يساهم في تنشيط السياحة – توفير فرص عمل للشباب – زيادة الدخل القومي
11- انشاء منظمة اليونسكو لمتحف النوبة في أسوان ؟
لعرض تاريخ الحضارة النوبية العريقة

12- إنشاء الدولة متحف السيرة الهلالية في قنا ؟

للحفاظ على هذا التراث

13- تسمية عيد الحصاد في واحة سيوة بعيد السياحة ؟

لانه يجذب كثير من السياح للاستمتاع به

14- لماذا يحرص أهل سيناء على اقامة سباقات الهجن ؟

لانها تساهم في تنشيط السياحة حيث يحضرها العديد من الوفود العربية

15- انتشار الامية بين سكان مصر ؟

بسبب زيادة عدد السكان – عدم التحاق جميع الاطفال بالمدارس – تسرب بعض التلاميذ من المدارس

16- احتفال منظمة اليونسكو باليوم الدولي لمحو الامية في8 من شهر سبتمبر من كل عام ؟

بهدف تنمية الوعي الدولي بأهمية محو الامية

17- أهمية الكتابة الهيروغليفية عند المصريين القدماء ؟

تستخدم في تسجيل احداث حياتهم والاخبار واهم الانجازات

18- قدوم طلاب العلم الي مصر في عصر المصريين القدماء ؟

بسبب انشاء المصريين القدماء جامعة اون اول جامعة في التاريخ - بهدف الوصول الى مكانه مرموقة في المجتمع

19- أهمية منصب رئيس الجمهورية ؟

مسئول عن أمن الوطن – تمثيل مصر محليا وعالميا – رعاية مصالح الشعب

20- أهمية السلطة القضائية ؟

اصدار الاحكام في ضوء القانون ليسود العدل

21- أهمية مجلس النواب المصري؟

سن القوانين في الدولة

22- تعيين محافظ لكل محافظة ؟

لإدارة شئون المحافظة – حفظ الامن والنظام في المحافظة – متابعة جودة المرافق والخدمات العامة – توفير فرص عمل لأبناء المحافظة

23- تعيين حاكم لكل إقليم في مصر القديمة ؟

يهتم بشئون الاقليم – يحافظ على أمن الاقليم – يشرف على تنفيذ المشروعات بالاقليم

24- أهمية الحاكم قديما ؟

إدارة شئون البلاد – عقد المعاهدات – اصدار القوانين

25- أهمية الوزير قديما ؟

يعاون الملك في إدارة شئون البلاد

ما النتائج المترتبة على :

1- صعوبة مظاهر السطح في جنوب سيناء؟
أصبحت أقل محافظات مصر سكانا

2- هجرة سكان الريف الى الحضر ؟
ظهور العشوائيات – زيادة الضغط على الخدمات في المدن

3- تنوع أنماط السكان في مصر ؟
ادى الى : التكامل بين السكان وتبادل المنتجات – التنمية في جميع المجالات الاقتصادية

4- اهتمام الدولة بالتراث الثقافي ؟
أدى الى تنشيط السياحة وزيادة الدخل القومي

5- انتشار الامية بين سكان مصر؟
انتشار الجهل والخرافات بين الناس

6- انشاء الدولة العديد من المدارس ؟
للاستيعاب الكامل للأطفال وبالتالي القضاء على الامية

7- انتشار البطالة بين سكان مصر ؟
تهديد الامن وزيادة معدل الجريمة

8- اختراع المصريين القدماء الكتابة الهروغليفية ؟
ساعد في معرفة الحضارة المصرية القديمة

9- ضعف المستوى الاقتصادي لبعض الاسر المصرية ؟
عدم التحاق جميع الأطفال بالمدارس – تسرب بعض التلاميذ من المدارس

دلل على صحة العبارات الاتية

1- مصر من أقدم الدول التي وضعت نظام للحكم ؟
حيث أسس المصرييون القدماء دولة قوية لها نظام حكم ثابت

2- يرجع فن التحطيب الى عصر المصريين القدماء ؟
حيث يوجد على حائط معبد الكرنك في الاقصر لوحة منقوسة تمثل الاله حورس وهو يعلم الملك أمنحتب الثالث فن التحطيب

3- اهتمام الدولة بالتراث الثقافي في صعيد مصر ؟
حيث قامت بإنشاء متحف السيرة الهلالية في محافظة قنا عام 2015م

4- اهتمام مصر بالقضاء على الامية ؟
انشاء الهيئة العامة لتعليم الكبار ومحو الامية – انشاء المدارس – اطلاق المبادرات المجتمعية للمشاركة في تنفيذ برامج محو الامية

KTABYEG.COM

5- تتعدد مهام رئيس الجمهورية ؟

حيث انه مسئول عن أمن الوطن – تمثيل مصر محليا وعالميا – رعاية مصالح الشعب

ما العلاقة بين :

1- الجهاز المركزي للتعبئة العامة والحصاء وتلبية احتياجات السكان ؟

يقوم الجهاز المركزي للتعبئة العامة والحصاء بإجراء التعداد السكاني لتحديد الخدمات التي يحتاجها السكان في الحاضر والمستقبل

2- السياحة وواحة سيوة ؟

يحتفل سكان واحة سيوة بعيد حصاد التمور والزيتون وينجذب السياح اليه

3- الامية وفرص العمل ؟

تعد الامية احدى المشكلات الاجتماعية التي تقل من فرص الحصول على عمل وبالتالي انتشار البطالة

4- مجلس النواب والقوانين ؟

مجلس النواب هو المسئول عن سن القوانين في الدولة

السؤال الخامس

أسئلة الخرائط والرسومات

أولا :الخرائط

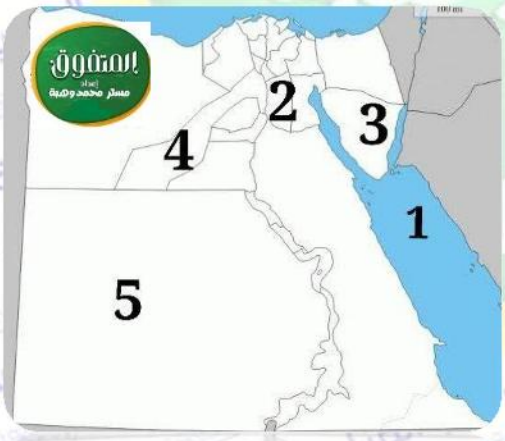

- لاحظ الخريطة الاتية ثم اكتب مدلول الأرقام :-

1- البحر الاحمر

2- اعلى محافظات مصر سكانا القاهرة

3- اقل محافظات مصر سكانا .جنوب سيناء

4- محافظة يزيد سكانها عن 8 مليون نسمة الجيزة

5- محافظة يقل عدد سكانها عن مليون نسمة الوادي الجديد

KTABYEG.COM

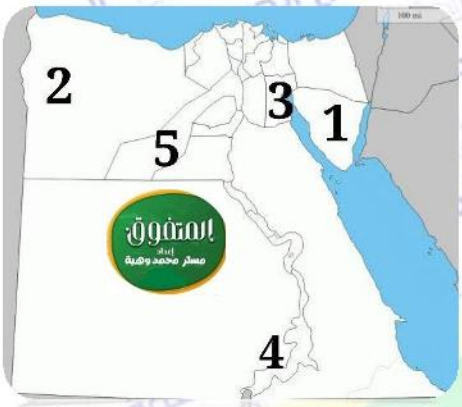

لاحظ الخريطة الاتية ثم أكتب ما تشير اليه كل عبارة ؟

1- محافظة حضرية (3)
2- محافظة تشتهر بسباقات (1)
3- منطقة تشتهر بعيد السياحة (2)
4- منطقة تشتهر بالعزف على السمسمية (3)
5- محافظة بها متحف النوبة (4)

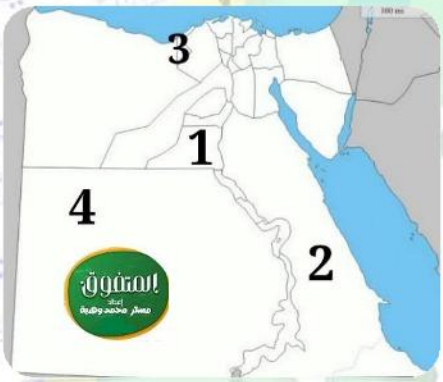

- لاحظ الخريطة الاتية ثم اكتب مدلول الأرقام :-

1- اعلى محافظات مصر أمية المنيا
2- محافظة البحر الاحمر
3- محافظة حضرية الاسكندرية
4- محافظة يزيد بها نسبة المتعلمين وهي الوادي الجديد

ثانيا : الرسومات

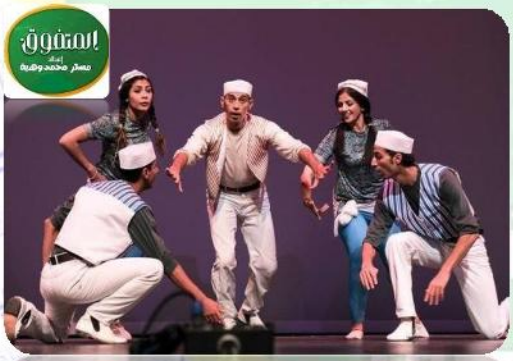

الصورة التي أمامك تعبر عن احدى الفنون الشعبية في مدن القناة

4- اذكر اسم هذا الفن ؟ رقصة البمبوطية
5- حدد الالة المرتبطة به. السمسمية
6- اذكر مدينة واحدة من مدن القناة (السويس – بور سعيد – الإسماعيلية)

KTABYEG.COM

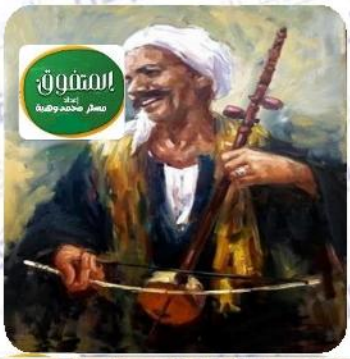

الصورة التي أمامك تعبر عن احدى الفنون الشعبية في صعيد مصر

5- اذكر اسم هذا الفن السيرة الهلالية
6- بما يسمى هذا الرجل هناك الراوي
7- ما اسم الالة التي يعزف عليها الربابة
8- قامت الدولة بإنشاء متحف خاص بهذا الفن في محافظة قنا

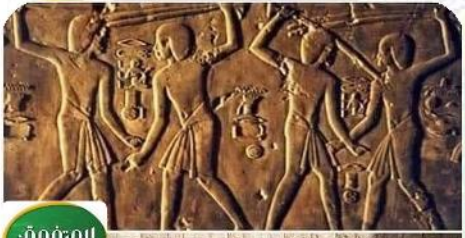

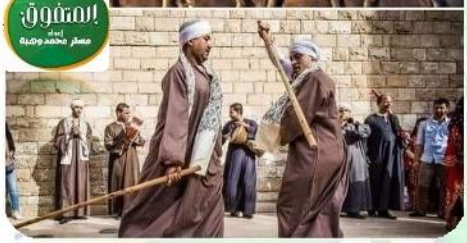

امامك صورة لإحدى الفنون التي ترجع الى عصر المصريين القدماء تأملها جيدا ثم أجب ؟

4- حدد اسم الفن فن التحطيب
5- اذكر اسم الملك الموجود في الصورة أمنحتب الثالث
6- اين يشتهر حاليا في صعيد مصر

تم بحمد الله وتوفيقه الانتهاء من مراجعة شهر فبراير
مادة الدراسات الاجتماعيةللصف الرابع الابتدائي
مع أطيب امنياتي لكم بالنجاح والتوفيق
الأستاذ: محمد وهبه